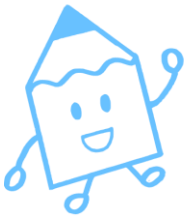

小数の倍 1

◎ 長いリボンは短いリボンの何倍？

13

日にち：　　月　　日

名まえ

・次の問いに答えましょう。

①

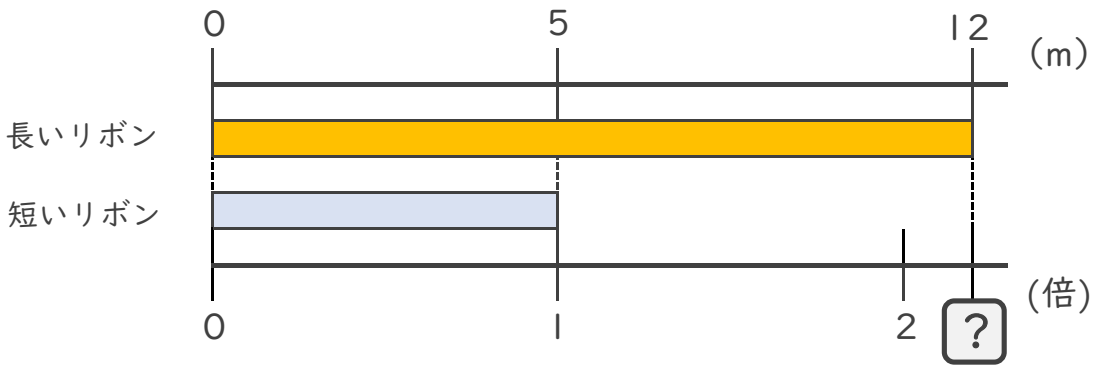

長いリボンは短いリボンの何倍ですか。

式：

答え：

②

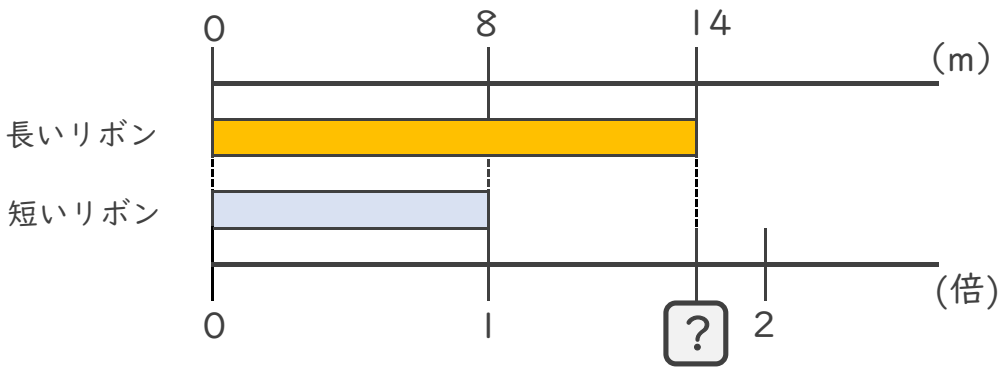

長いリボンは短いリボンの何倍ですか。

式：

答え：

③ 12mのリボンと15mのリボンがあります。
長いリボンは短いリボンの何倍ですか。

式：

答え：

すらすらぷりんと

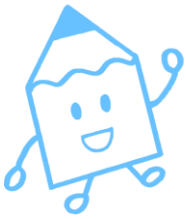

小数の倍 1

◎ 長いリボンは短いリボンの何倍？

13

日にち：　　月　　日

名まえ

・次の問いに答えましょう。

①

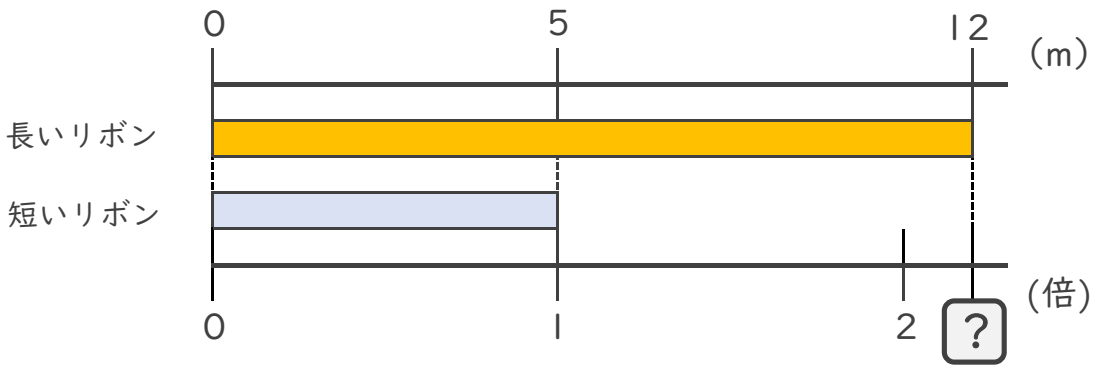

長いリボンは短いリボンの何倍ですか。

式：　12 ÷ 5 ＝ 2.4

答え：　2.4倍

②

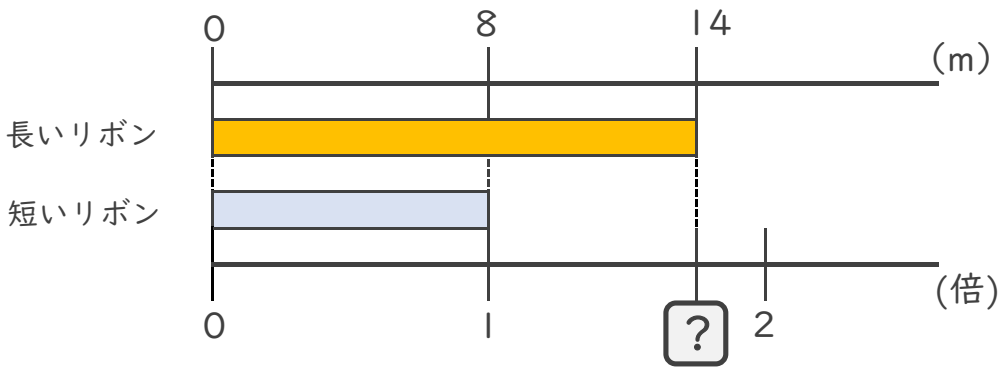

長いリボンは短いリボンの何倍ですか。

式：　14 ÷ 8 ＝ 1.75

答え：　1.75倍

③ 12mのリボンと15mのリボンがあります。
長いリボンは短いリボンの何倍ですか。

式：　15 ÷ 12 ＝ 1.25

答え：　1.25倍

すらすらぷりんと