合同な図形 7

◎ 合同な四角形の作図
（4組の辺と1つの角）

14

日にち：　　月　　日

名まえ

・下の図のような図形を、図にかかれている長さに直してかきましょう。

①

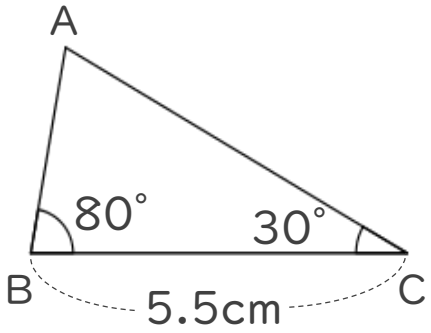

②

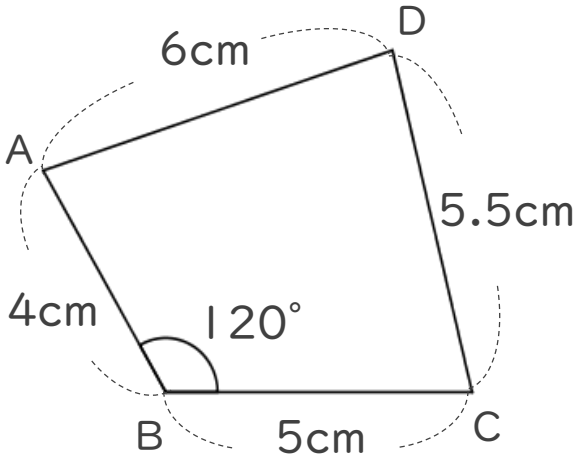

すらすらぷりんと

合同な図形 7

◎ 合同な四角形の作図
（4組の辺と1つの角）

14

日にち：　　月　　日

名まえ

・下の図のような図形を、図にかかれている長さに直してかきましょう。

①

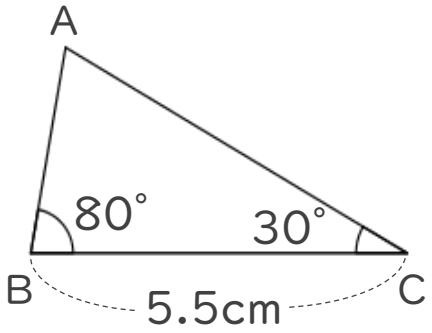

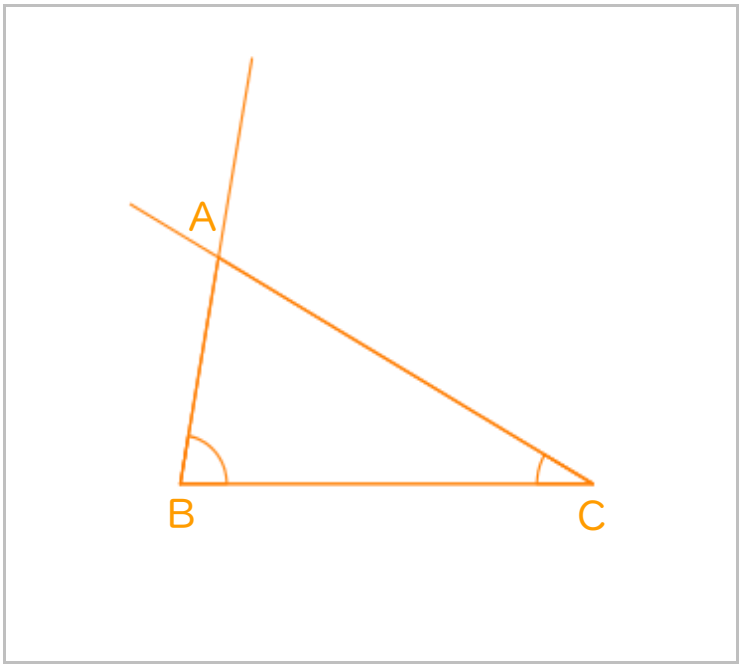

②

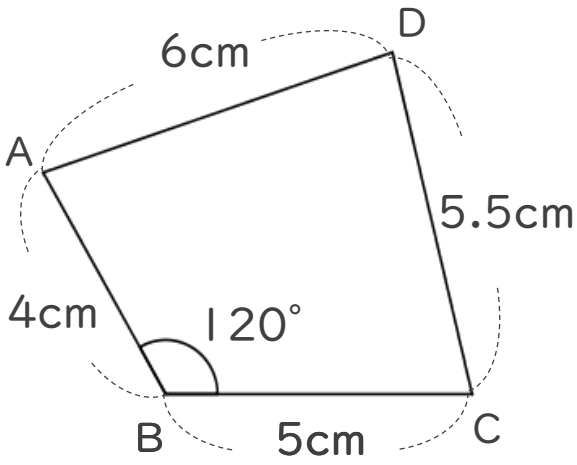

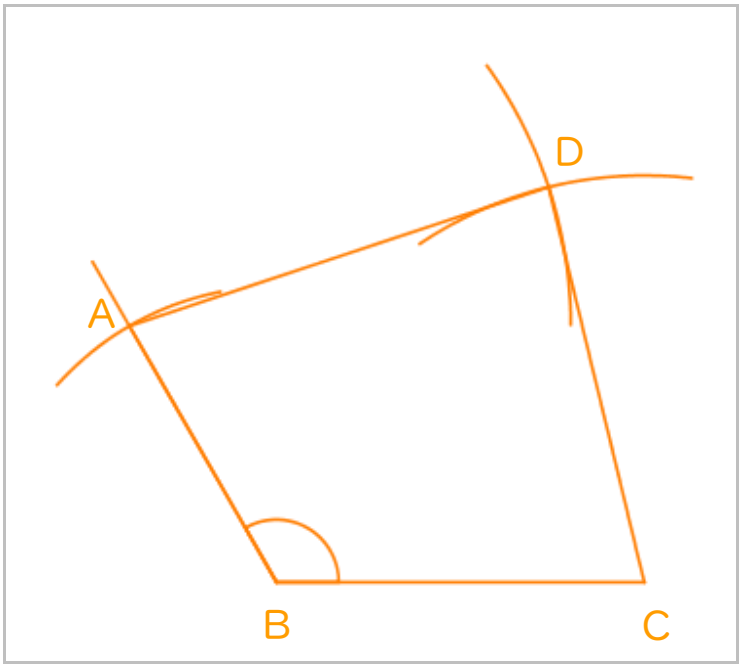

すらすらぷりんと