合同な図形 5

◎ 合同な三角形の作図
（１組の辺とその両端の角）

15

目指せ50点！　　てん

名まえ

・下の図のような三角形を、図にかかれている長さに直してかきましょう。(各50点)

①

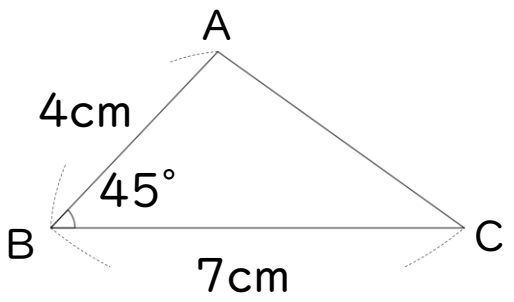

②

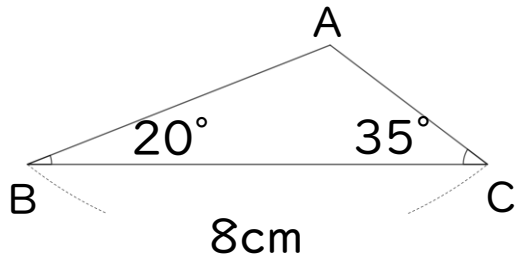

すらすらぷりんと

合同な図形 5

◎ 合同な三角形の作図
（1組の辺とその両端の角）

15

目指せ50点！

てん

名まえ

・下の図のような三角形を、図にかかれている長さに直してかきましょう。(各50点)

①

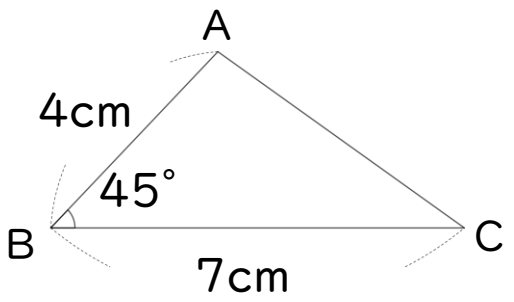

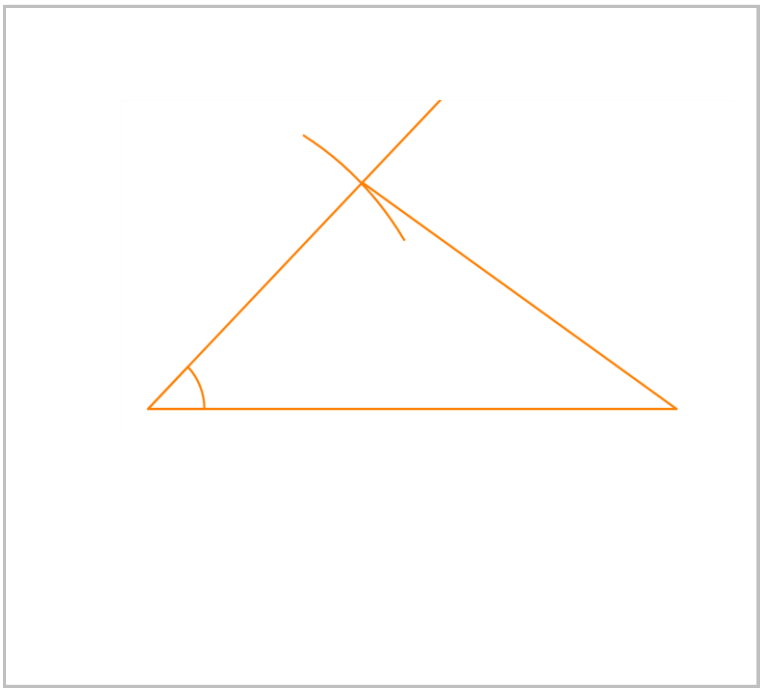

②

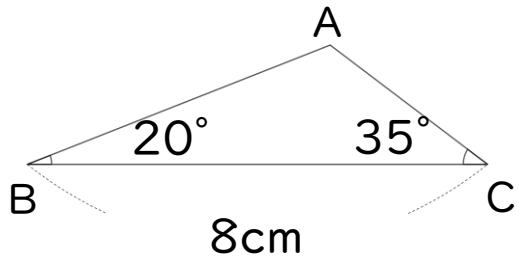

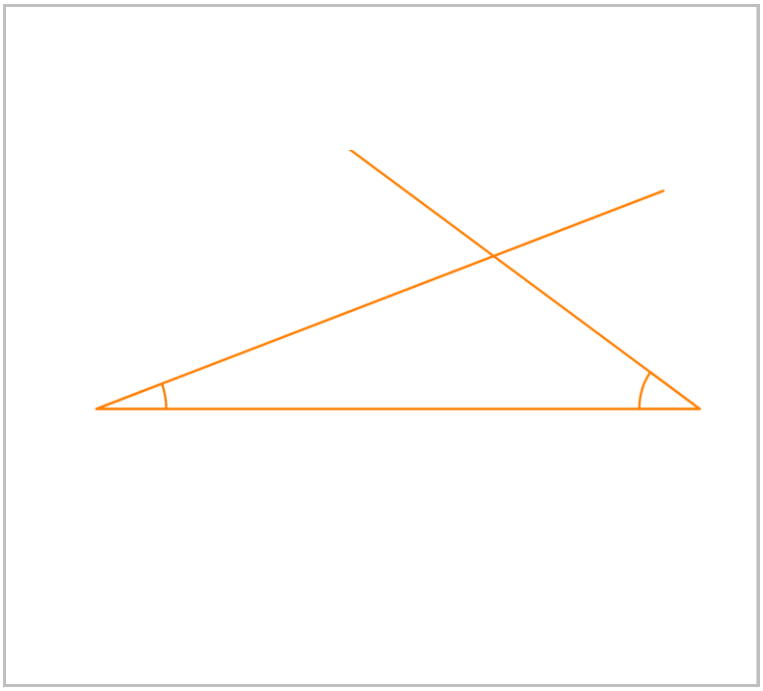

すらすらぷりんと