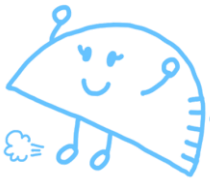

合同な図形 8

◉ 合同な四角形の作図
（４組の辺と対角線）

15

目指せ100点！ てん

名まえ

・四角形ABCDを、図にかかれている長さに直して
かきましょう。(各50点)

①

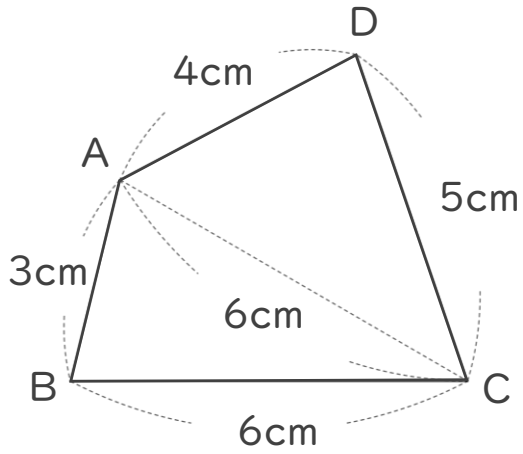

②

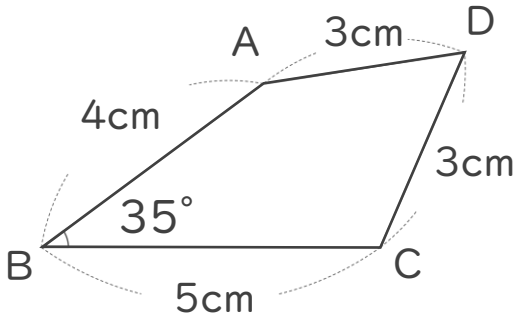

すらすらぷりんと

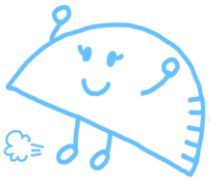

合同な図形 8

◎ 合同な四角形の作図
（４組の辺と対角線）

15

目指せ100点！ てん

名まえ

・四角形ABCDを、図にかかれている長さに直して
かきましょう。(各50点)

①

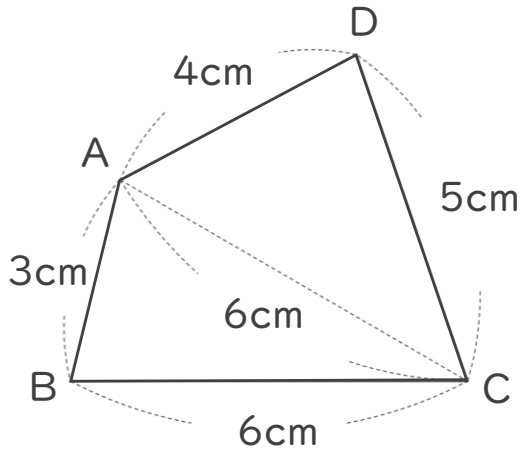

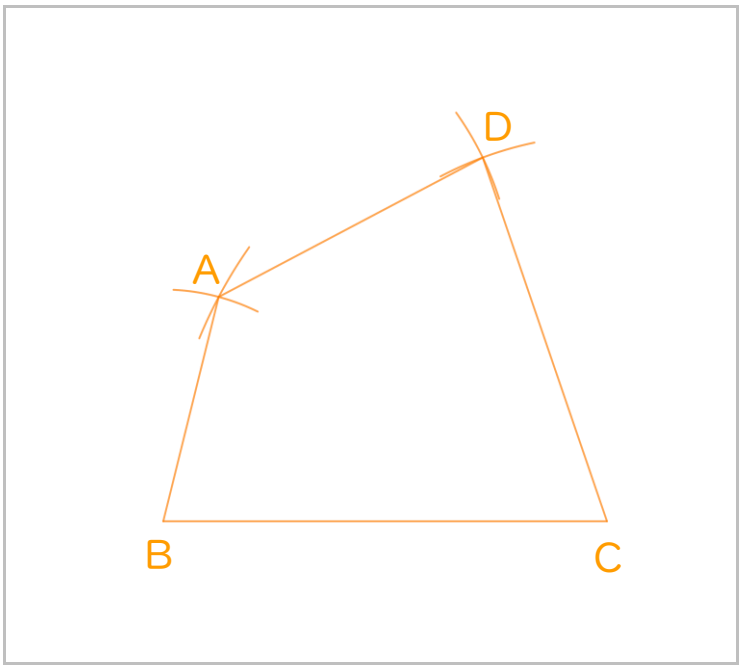

②

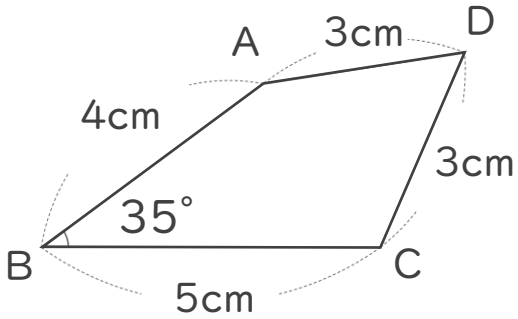

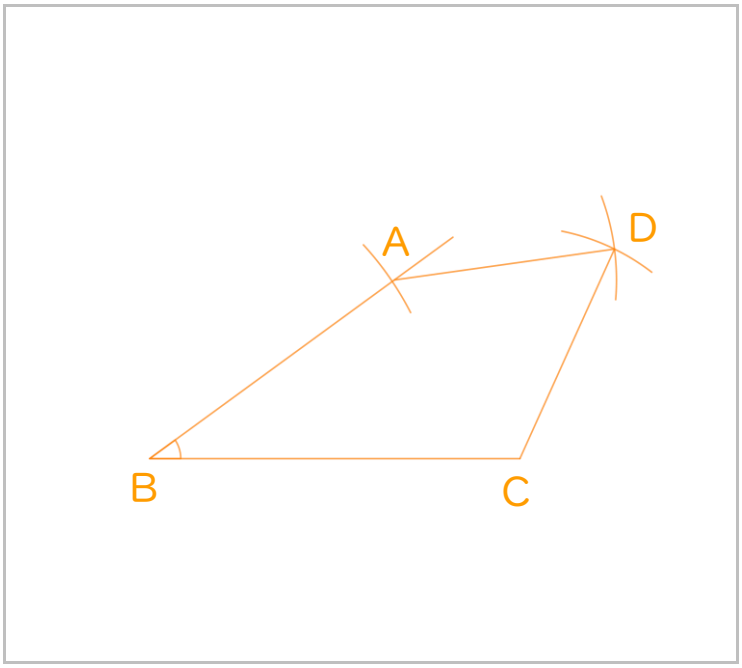

すらすらぷりんと