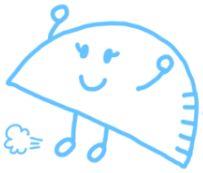

# 合同な図形 4

◎ 合同な三角形の作図
（２組の辺とその挟む角）

5

日にち：　　月　　日

名まえ

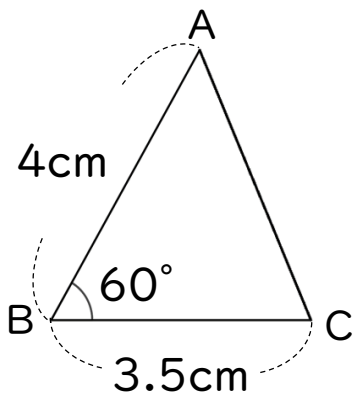

1　次の三角形ABCと合同な三角形をかきなさい。

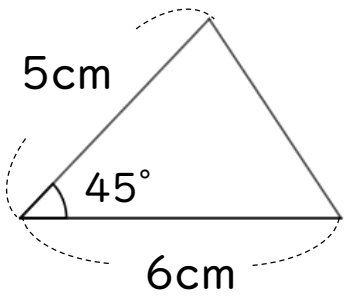

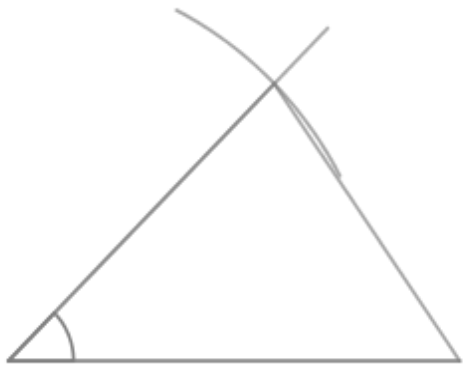

2　下の図のような三角形を、図にかかれている長さに直して
かきましょう。(うすい字はなぞろう)

すらすらぷりんと

# 合同な図形 4

◎ 合同な三角形の作図
（２組の辺とその挟む角）

5

日にち：　　月　　日

名まえ

1　次の三角形ABCと合同な三角形をかきなさい。

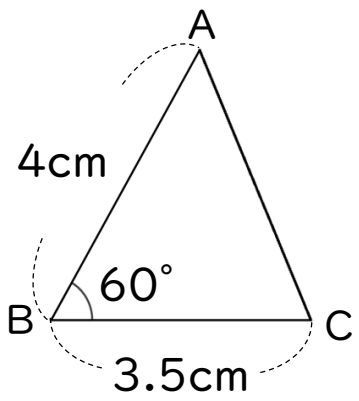


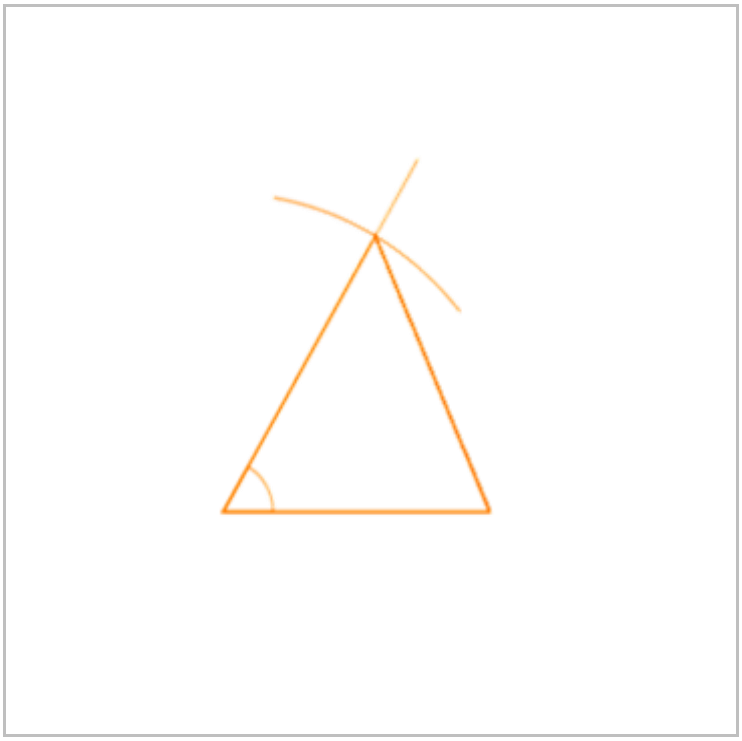

2　下の図のような三角形を、図にかかれている長さに直してかきましょう。(うすい字はなぞろう)

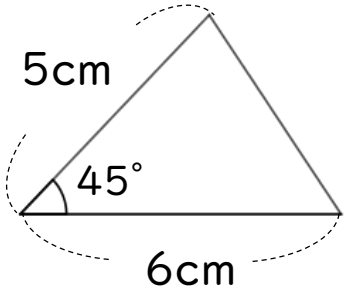


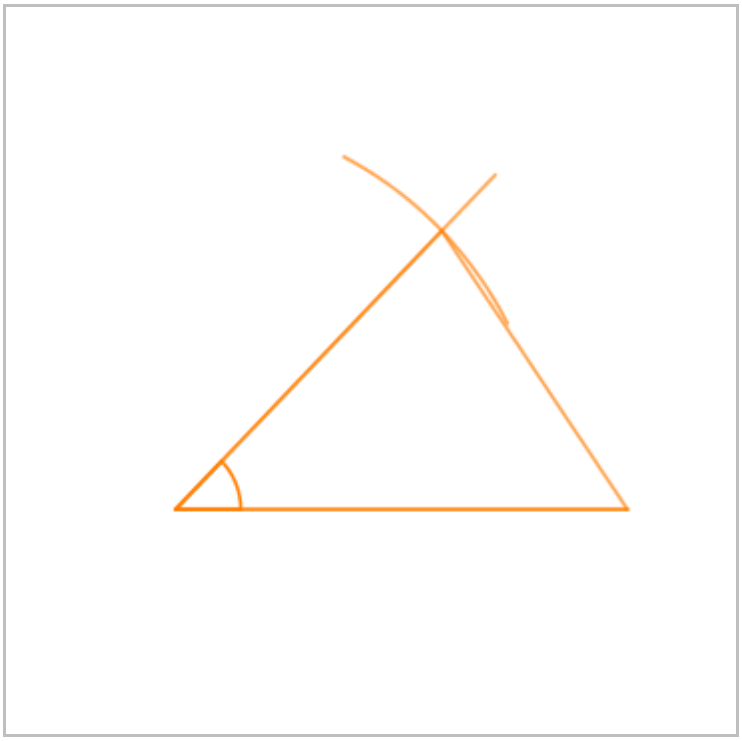



すらすらぷりんと