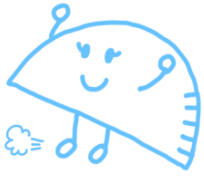

合同な図形 8

◎ 合同な四角形の作図
（４組の辺と対角線）

6

日にち：　　月　　日

名まえ

1　次の四角形ABCDと合同な四角形をかきなさい。

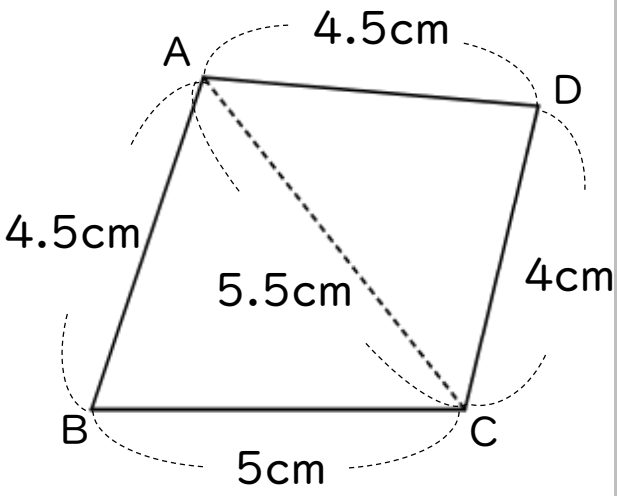

2　下の図のような四角形を、図にかかれている長さに直してかきましょう。

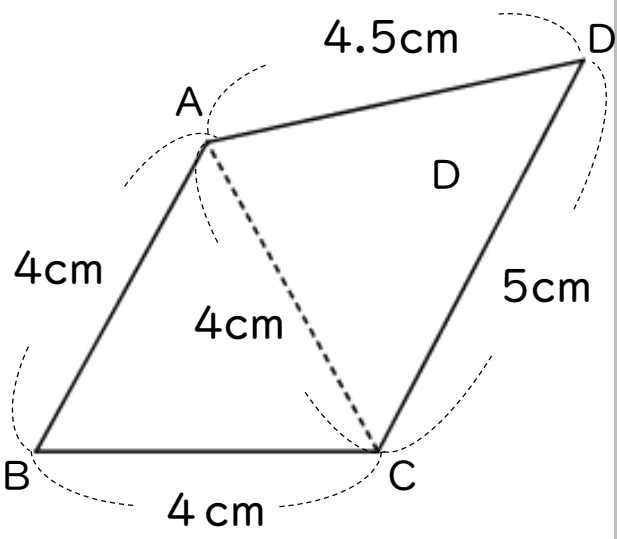

すらすらぷりんと

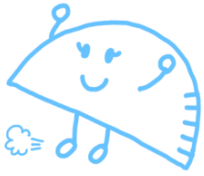

合同な図形 8

◎ 合同な四角形の作図
（４組の辺と対角線）

6

日にち：　　月　　日

名まえ

1　次の四角形ABCDと合同な四角形をかきなさい。

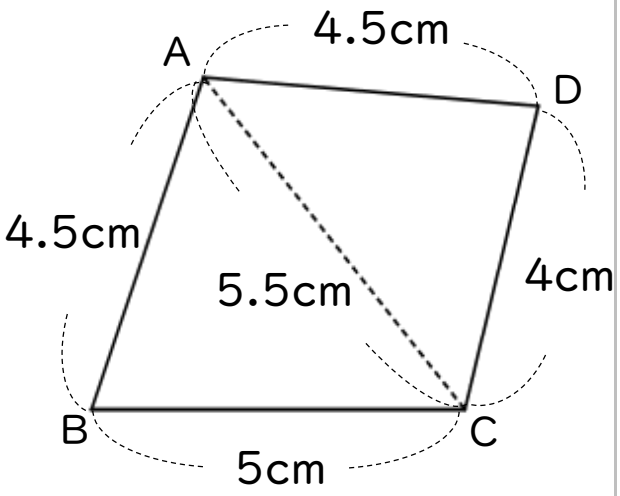

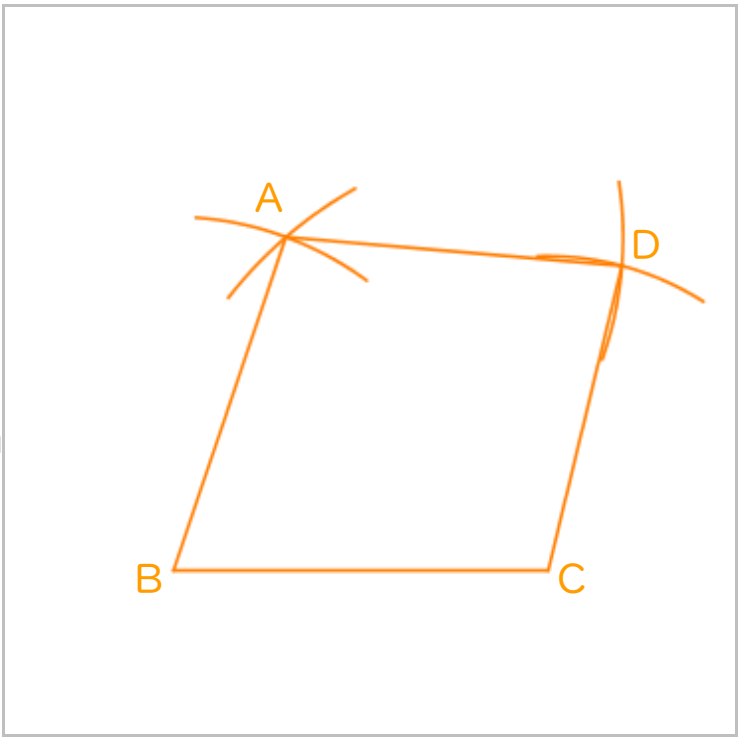

2　下の図のような四角形を、図にかかれている長さに直してかきましょう。

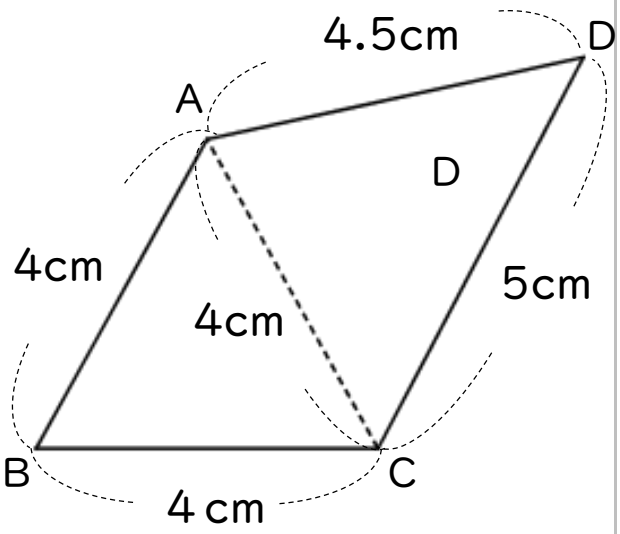

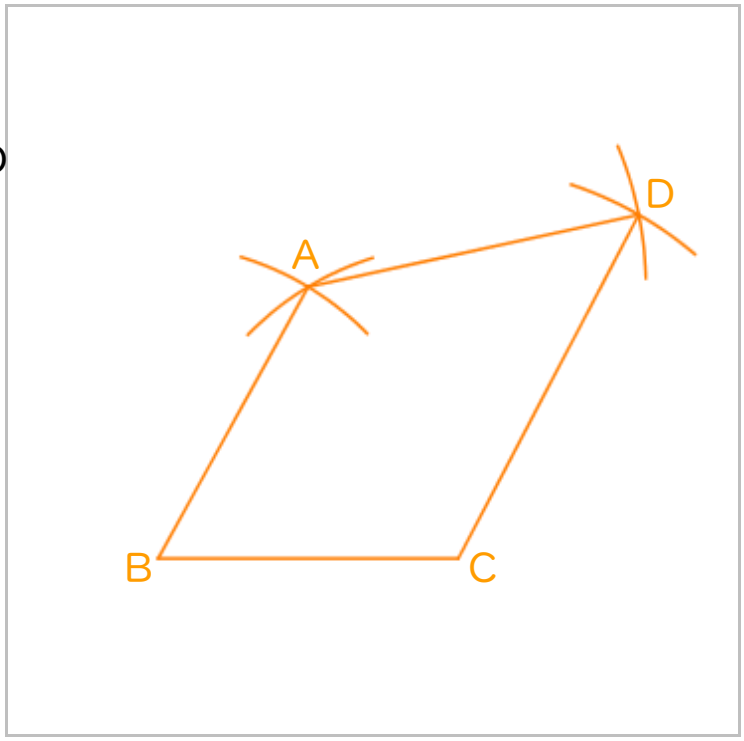

すらすらぷりんと