合同な図形 5

◎ 合同な三角形の作図
（1組の辺とその両端の角）

8

日にち：　　月　　日

名まえ

1　次の三角形ABCと合同な三角形をかきましょう。

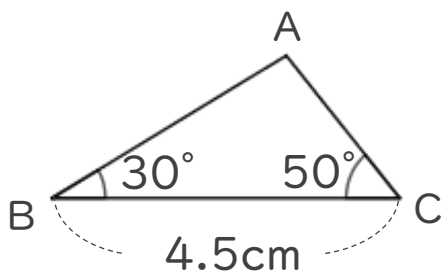

2　下の図のような三角形を、図にかかれている長さに直してかきましょう。

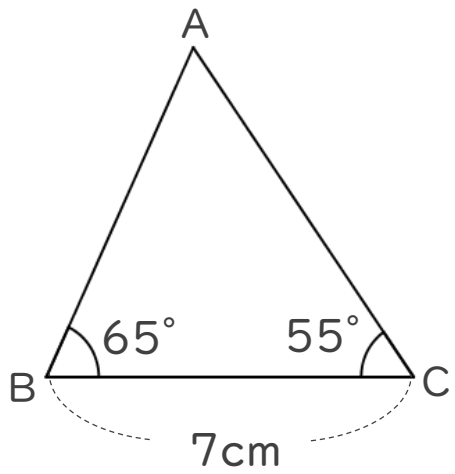

すらすらぷりんと

合同な図形 5

◎ 合同な三角形の作図
（1組の辺とその両端の角）

8

日にち：　　月　　日

名まえ

1　次の三角形ABCと合同な三角形をかきましょう。

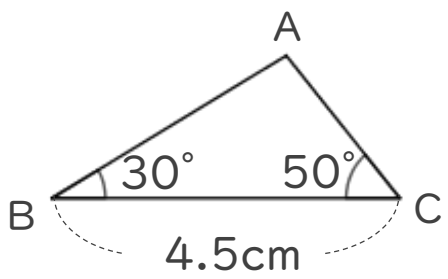

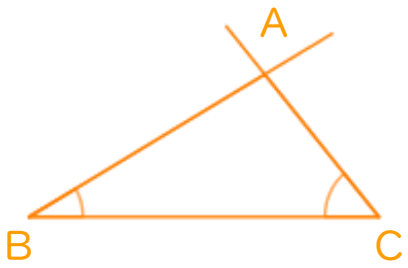

2　下の図のような三角形を、図にかかれている長さに直してかきましょう。

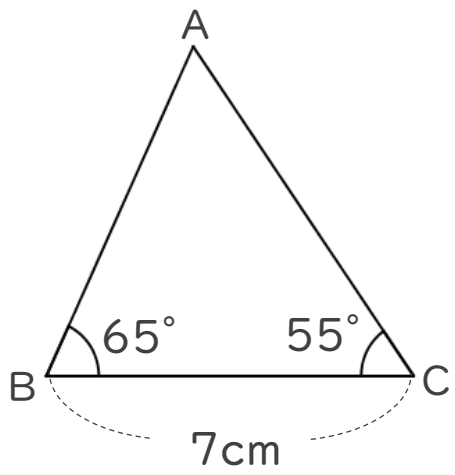

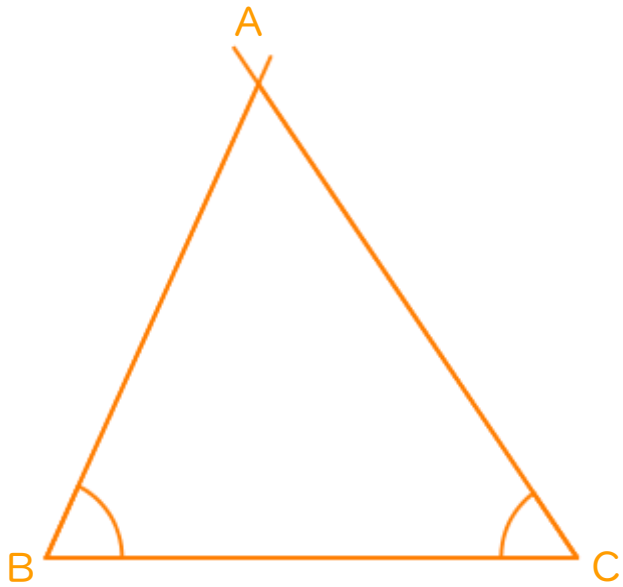

すらすらぷりんと