合同な図形 6

◎ 合同な三角形の作図
（3組の辺）

9

日にち：　　月　　日

名まえ

1　次の三角形ABCと合同な三角形をかきましょう。

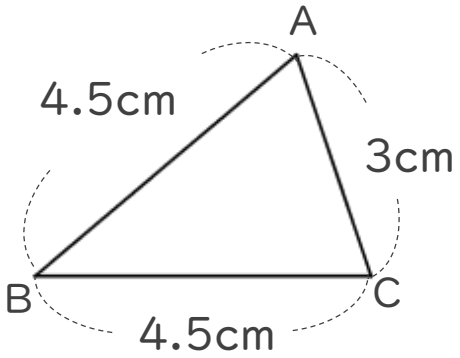

2　下の図のような三角形を、図にかかれている長さに直してかきましょう。

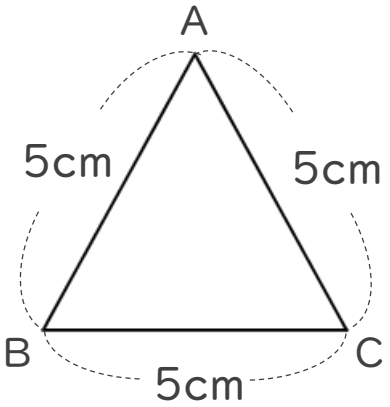

すらすらぷりんと

合同な図形 6

◎ 合同な三角形の作図
（3組の辺）

9

日にち：　　月　　日

名まえ

1　次の三角形ABCと合同な三角形をかきましょう。

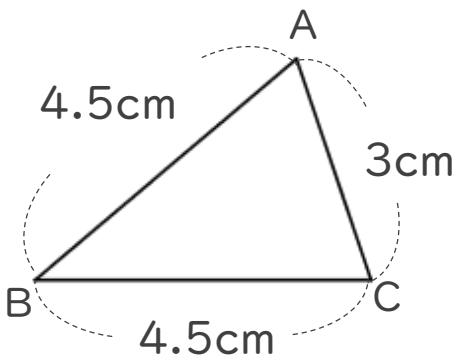

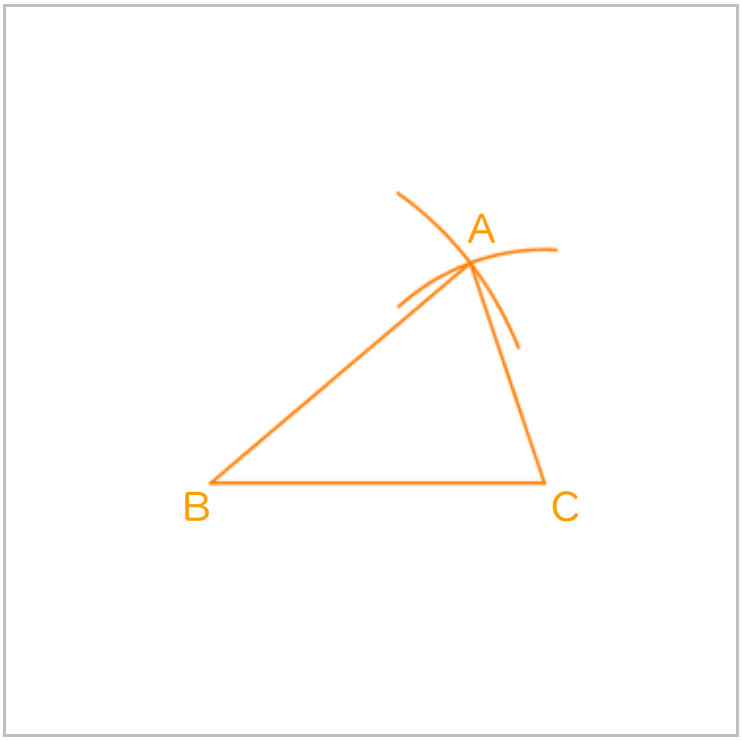

2　下の図のような三角形を、図にかかれている長さに直してかきましょう。

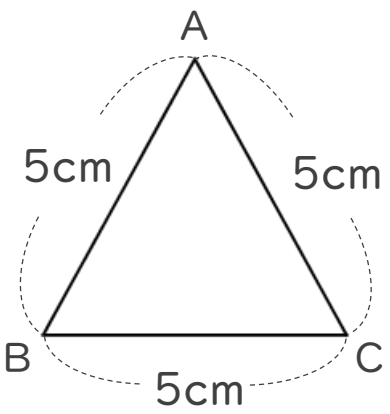

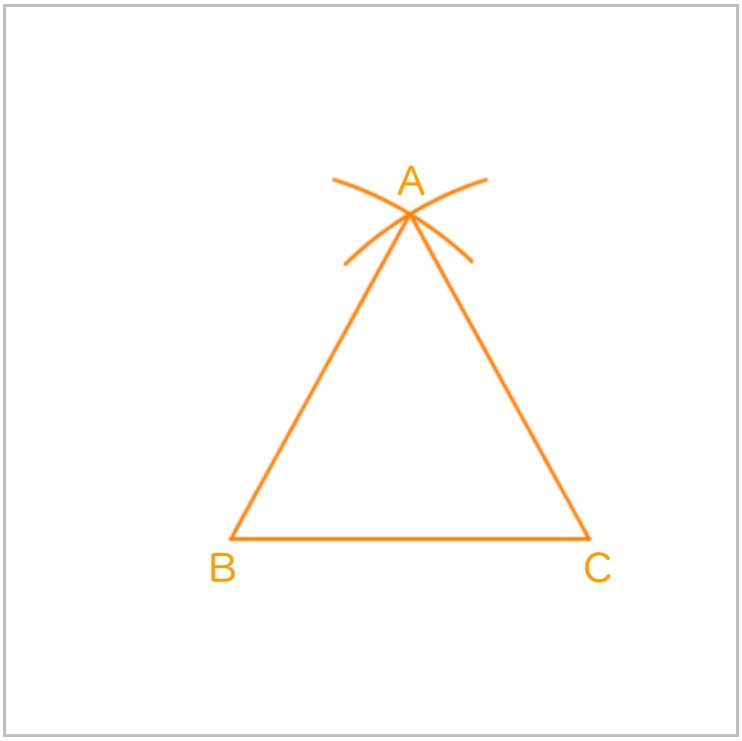

すらすらぷりんと