拡大図と縮図 3

◎ 三角形の拡大図の作図（コンパス）

日にち：　　月　　日

名まえ

・次の図形の２倍の拡大図を書きましょう。（うすい線はなぞりましょう。）

①

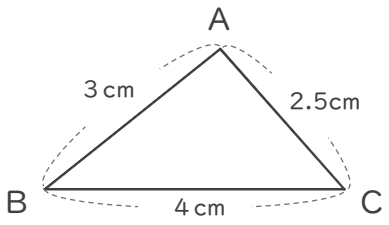

4 cm × 2 ＝ 8 cm

3 cm × 2 ＝ 6 cm

2.5cm × 2 ＝ 5 cm

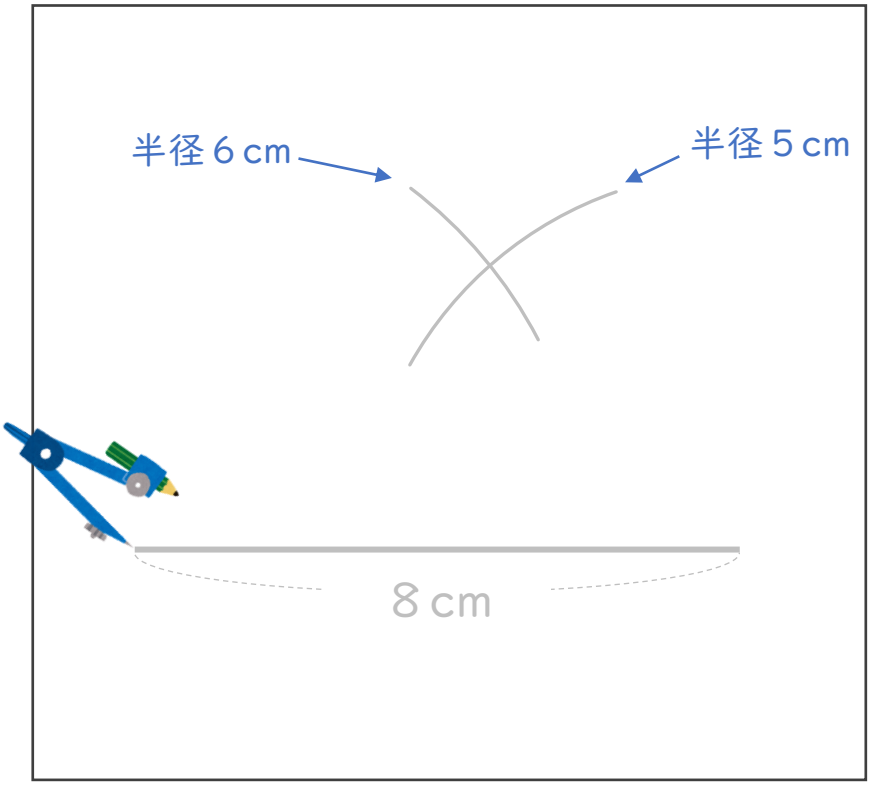

辺の長さを
それぞれ2倍に
すればいいから…

②

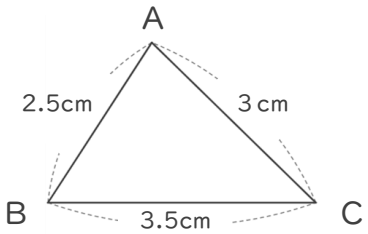

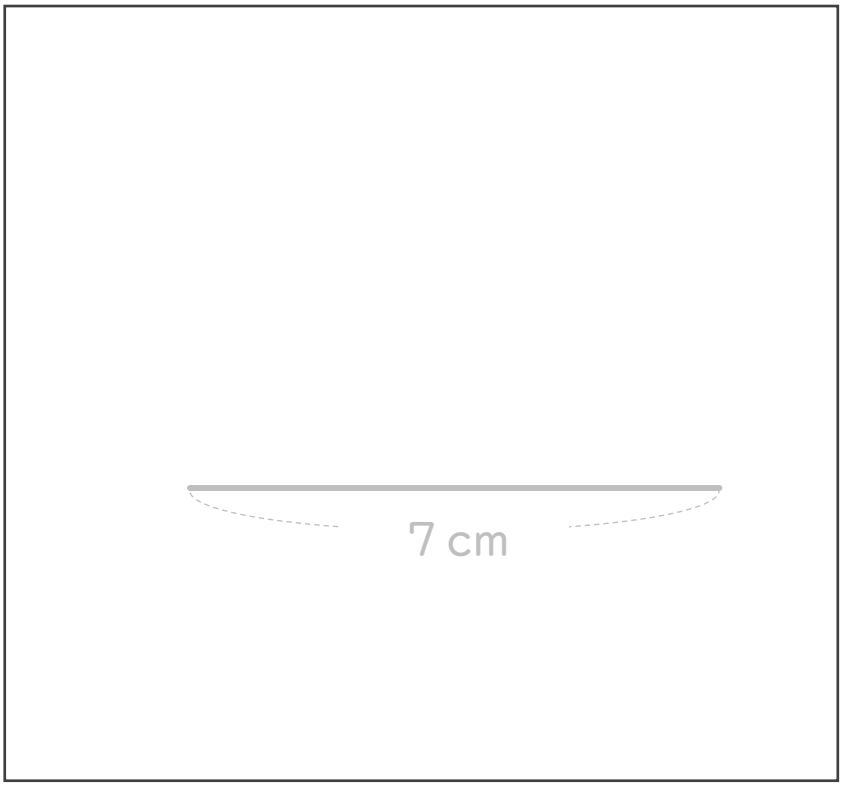

3.5cm × 2 ＝ 7 cm

3 cm × 2 ＝ 6 cm

2.5cm × 2 ＝ 5 cm

① 例題

すらすらぷりんと

拡大図と縮図 3

◎ 三角形の拡大図の作図（コンパス）

2

日にち：　　月　　日

名まえ

・次の図形の２倍の拡大図を書きましょう。（うすい線はなぞりましょう。）

①

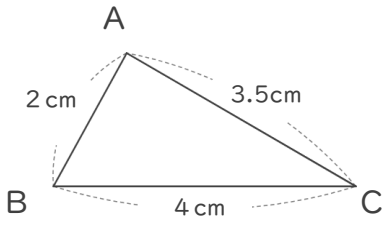

4 cm × 2 ＝ 8 cm

2 cm × 2 ＝ 4 cm

3.5cm × 2 ＝ 7 cm

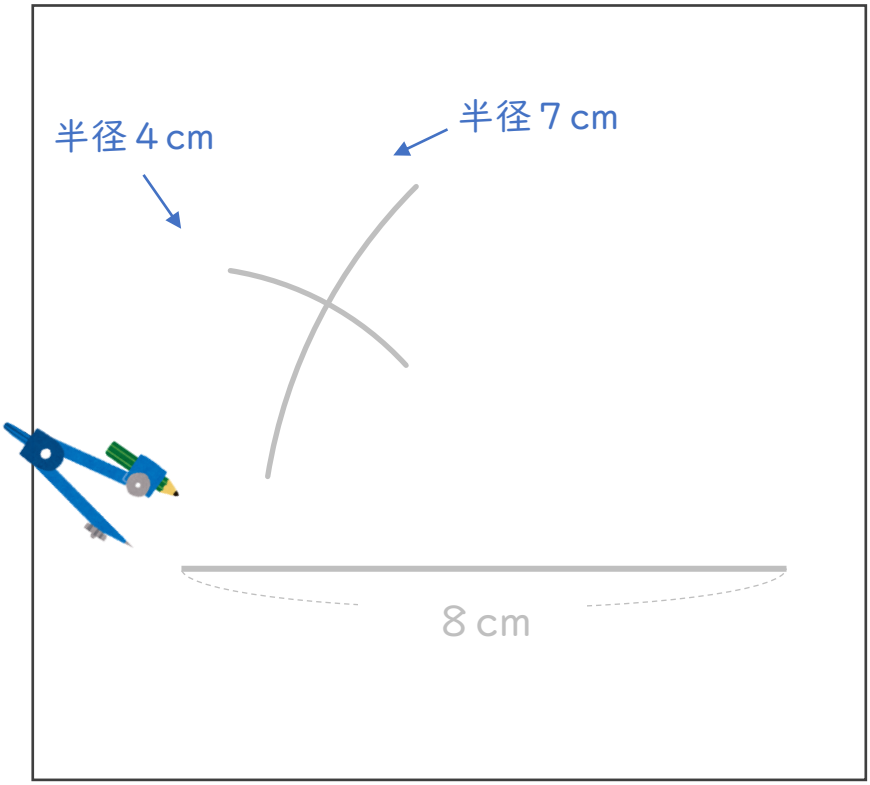

辺の長さを
それぞれ2倍に
すればいいから…

②

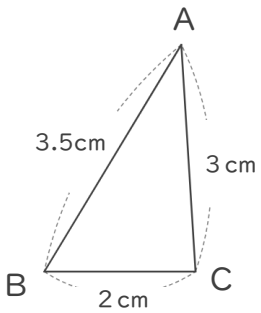

2 cm × 2 ＝ 4 cm

3.5cm × 2 ＝ 7 cm

3 cm × 2 ＝ 6 cm

すらすらぷりんと

拡大図と縮図 3

◎ 三角形の拡大図の作図（コンパス）

3

日にち：　　月　　日

名まえ

・次の図形の２倍の拡大図を書きましょう。（うすい線はなぞりましょう。）

①

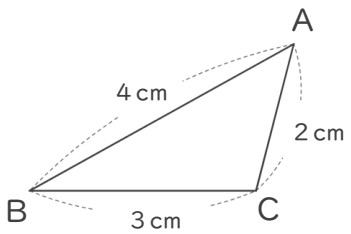

3 cm × 2 ＝ 6 cm

4 cm × 2 ＝ 8 cm

2 cm × 2 ＝ 4 cm

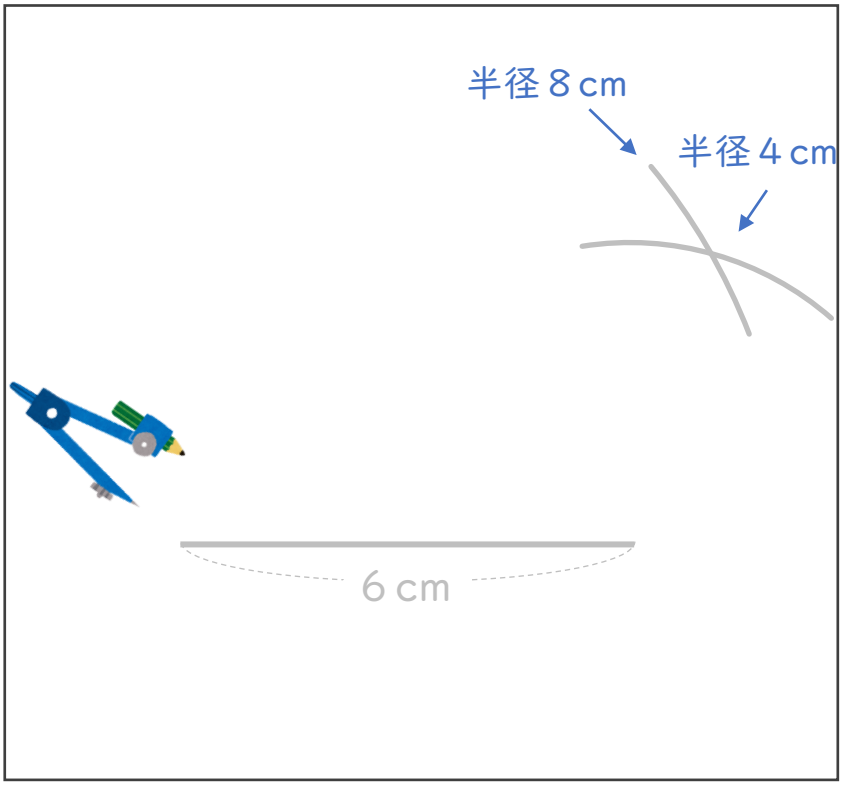

辺の長さを
それぞれ2倍に
すればいいから…

②

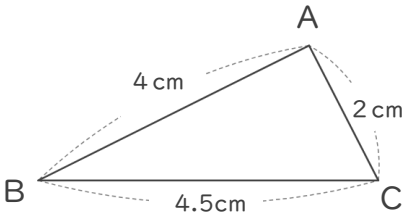

4.5cm × 2 ＝ 9 cm

4 cm × 2 ＝ 8 cm

2 cm × 2 ＝ 4 cm

すらすらぷりんと

拡大図と縮図 3

◎ 三角形の拡大図の作図（コンパス）

4

日にち：　　月　　日

名まえ

・次の図形の２倍の拡大図を書きましょう。（うすい線はなぞりましょう。）

①

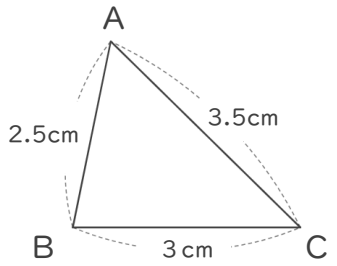

3 cm × 2 ＝ 6 cm

2.5cm × 2 ＝ 5 cm

3.5cm × 2 ＝ 7 cm

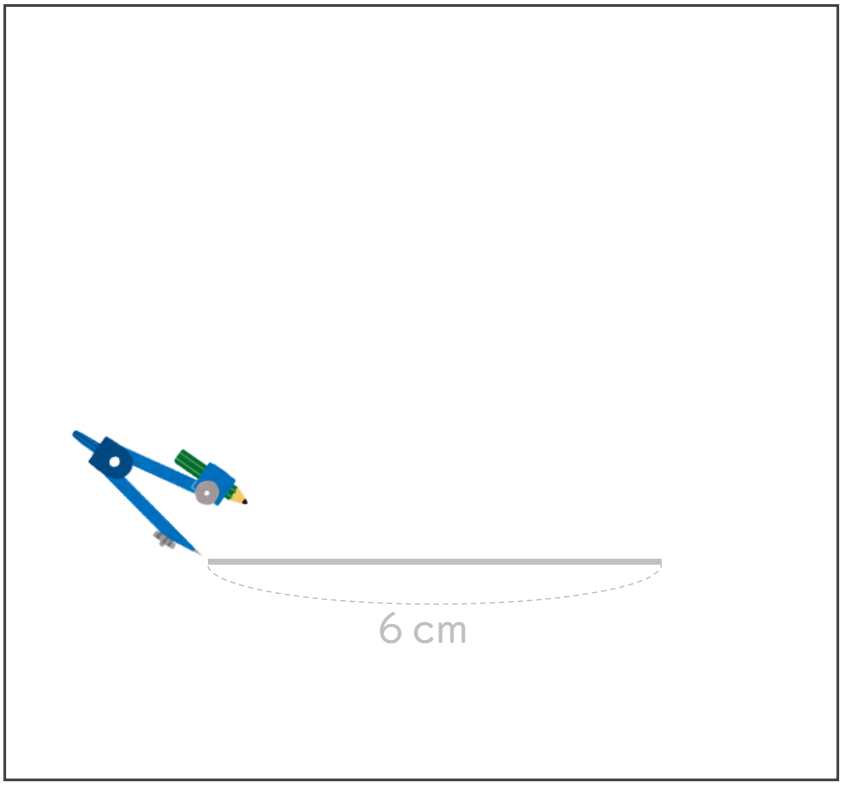

辺の長さを
それぞれ2倍に
すればいいから…

②

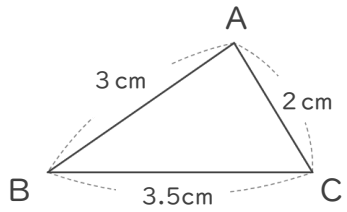

3.5cm × 2 ＝ 7 cm

3 cm × 2 ＝ 6 cm

2 cm × 2 ＝ 4 cm

すらすらぷりんと

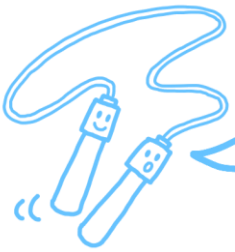

拡大図と縮図 3

◎ 三角形の拡大図の作図（コンパス）

5

日にち：　　月　　日

名まえ

・次の図形の２倍の拡大図を書きましょう。

①

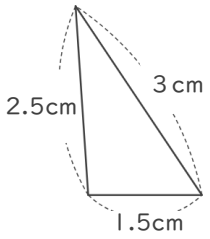

1.5cm × 2 ＝ 3 cm

2.5cm × 2 ＝ 5 cm

3 cm × 2 ＝ 6 cm

②

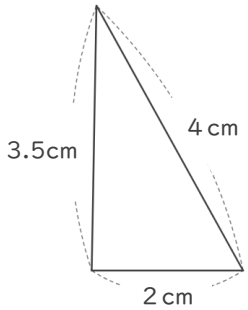

すらすらぷりんと

拡大図と縮図 3

◎ 三角形の拡大図の作図（コンパス）

6

日にち：　　月　　日

名まえ

・次の図形の２倍の拡大図を書きましょう。

①

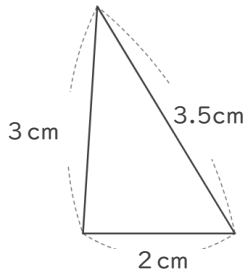

②

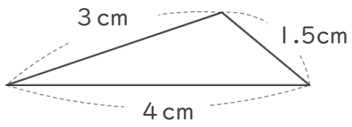

すらすらぷりんと

拡大図と縮図 3

◎ 三角形の拡大図の作図（コンパス）

7

日にち：　　月　　日

名まえ

・次の図形の２倍の拡大図を書きましょう。

①

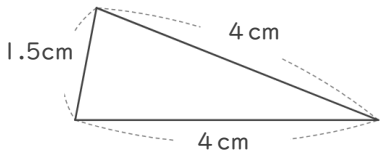

②

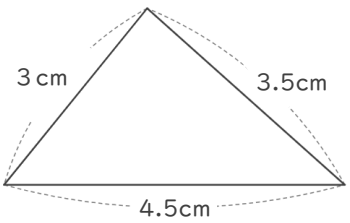

すらすらぷりんと

拡大図と縮図 3

◎ 三角形の拡大図の作図（コンパス）

8

日にち：　　月　　日

名まえ

・次の図形の２倍の拡大図を書きましょう。

①

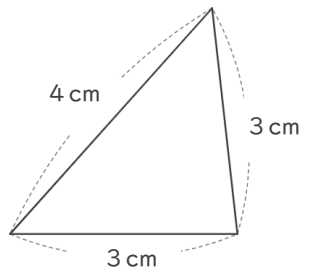

②

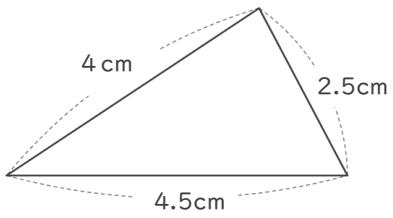

すらすらぷりんと

拡大図と縮図 3

◎ 三角形の拡大図の作図（コンパス）

9

日にち：　　月　　日

名まえ

・次の図形の２倍の拡大図を書きましょう。

①

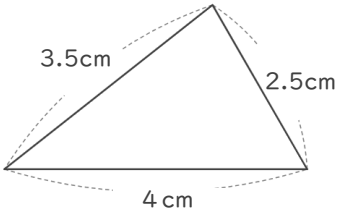

②

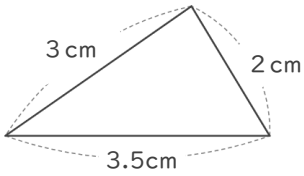

すらすらぷりんと

拡大図と縮図 3

◎ 三角形の拡大図の作図（コンパス）

10

日にち：　　月　　日

名まえ

・次の図形の２倍の拡大図を書きましょう。

①

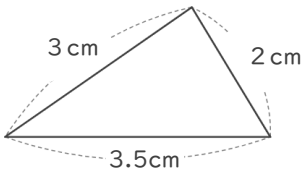

②

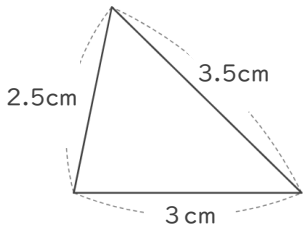

すらすらぷりんと

拡大図と縮図 3

◎ 三角形の拡大図の作図（コンパス）

11

日にち：　　月　　日

名まえ

・次の図形の２倍の拡大図を書きましょう。

①

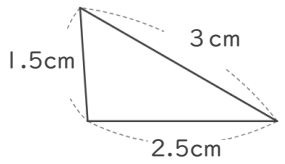

②

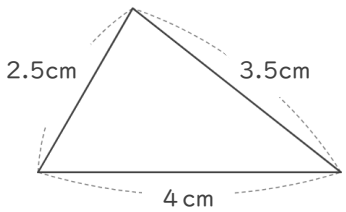

すらすらぷりんと

拡大図と縮図 3

◎ 三角形の拡大図の作図（コンパス）

12

日にち：　　月　　日

名まえ

・次の図形の２倍の拡大図を書きましょう。

①

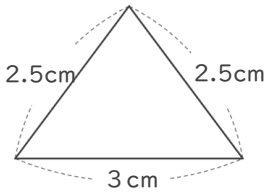

②

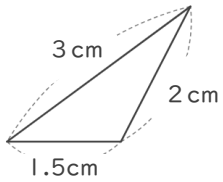

すらすらぷりんと

拡大図と縮図 3

◎ 三角形の拡大図の作図（コンパス）

13

日にち：　　月　　日

名まえ

・次の図形の２倍の拡大図を書きましょう。

①

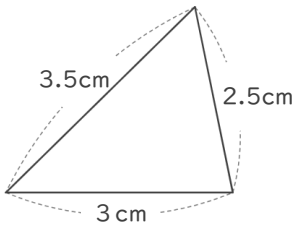

②

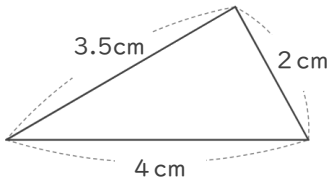

すらすらぷりんと

拡大図と縮図 3

◎ 三角形の拡大図の作図（コンパス）

14

日にち：　　月　　日

名まえ

・次の図形の２倍の拡大図を書きましょう。

①

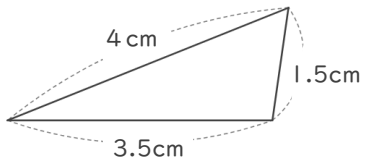

②

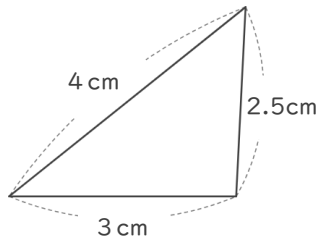

すらすらぷりんと

拡大図と縮図 3

◎ 三角形の拡大図の作図（コンパス）

15

めざせ100点！

てん

名まえ

・次の図形の２倍の拡大図を書きましょう。(各50点)

①

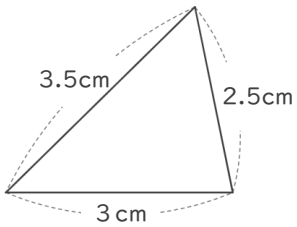

②

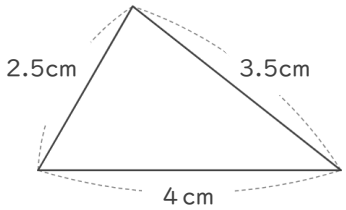

すらすらぷりんと

拡大図と縮図 3

◎ 三角形の拡大図の作図（コンパス）

16

めざせ100点！

てん

名まえ

・次の図形の２倍の拡大図を書きましょう。(各50点)

①

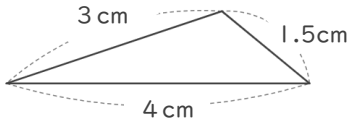

②

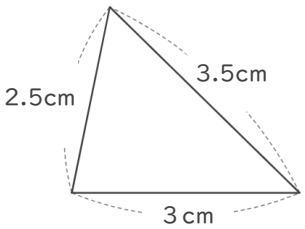

すらすらぷりんと

拡大図と縮図 3

◎ 三角形の拡大図の作図（コンパス）

日にち：　　月　　日

名まえ

・次の図形の２倍の拡大図を書きましょう。（うすい線はなぞりましょう。）

①

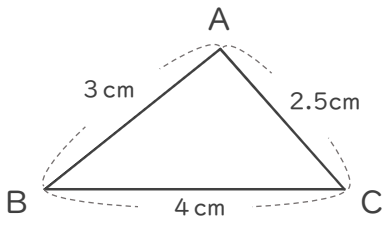

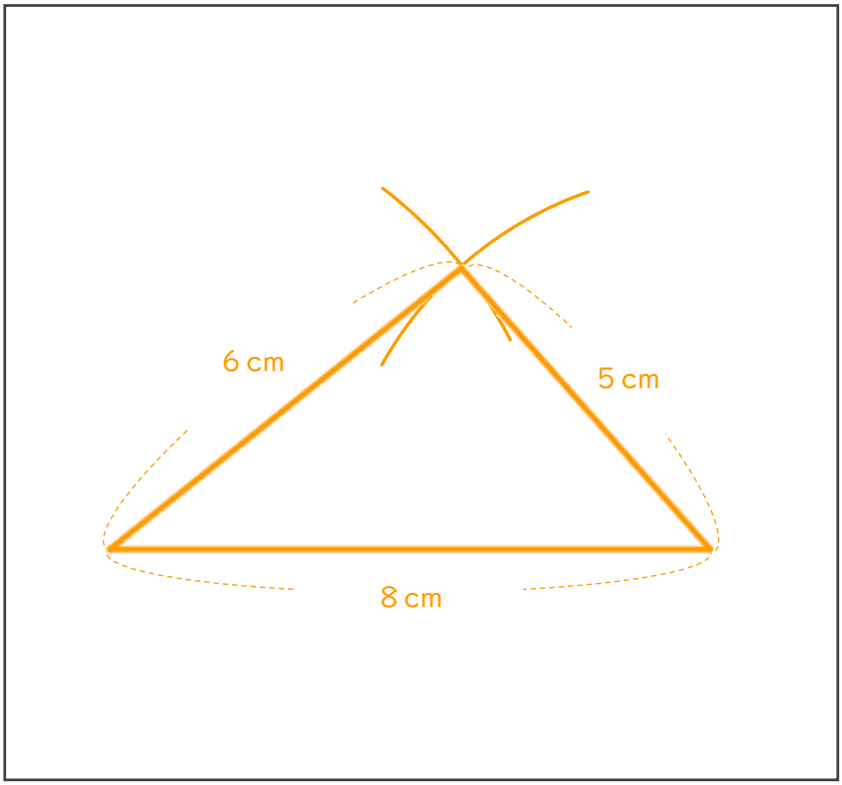

4 cm × 2 ＝ 8 cm

3 cm × 2 ＝ 6 cm

2.5cm × 2 ＝ 5 cm

辺の長さを
それぞれ2倍に
すればいいから…

②

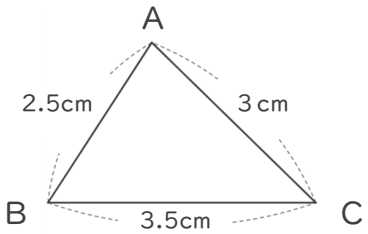

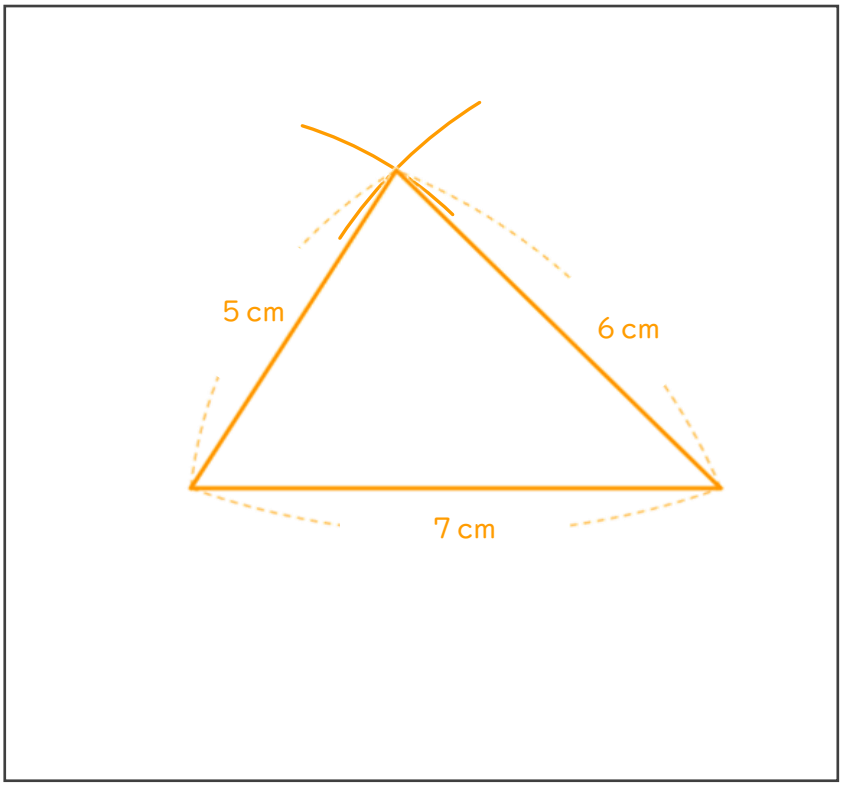

3.5cm × 2 ＝ 7 cm

3 cm × 2 ＝ 6 cm

2.5cm × 2 ＝ 5 cm

① 例題 答え

すらすらぷりんと

拡大図と縮図 3

◎ 三角形の拡大図の作図（コンパス）

2

日にち：　　月　　日

名まえ

・次の図形の２倍の拡大図を書きましょう。（うすい線はなぞりましょう。）

①

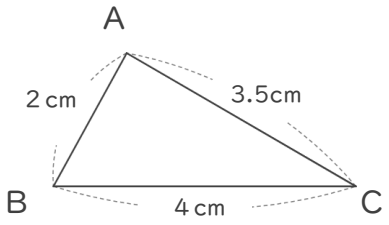

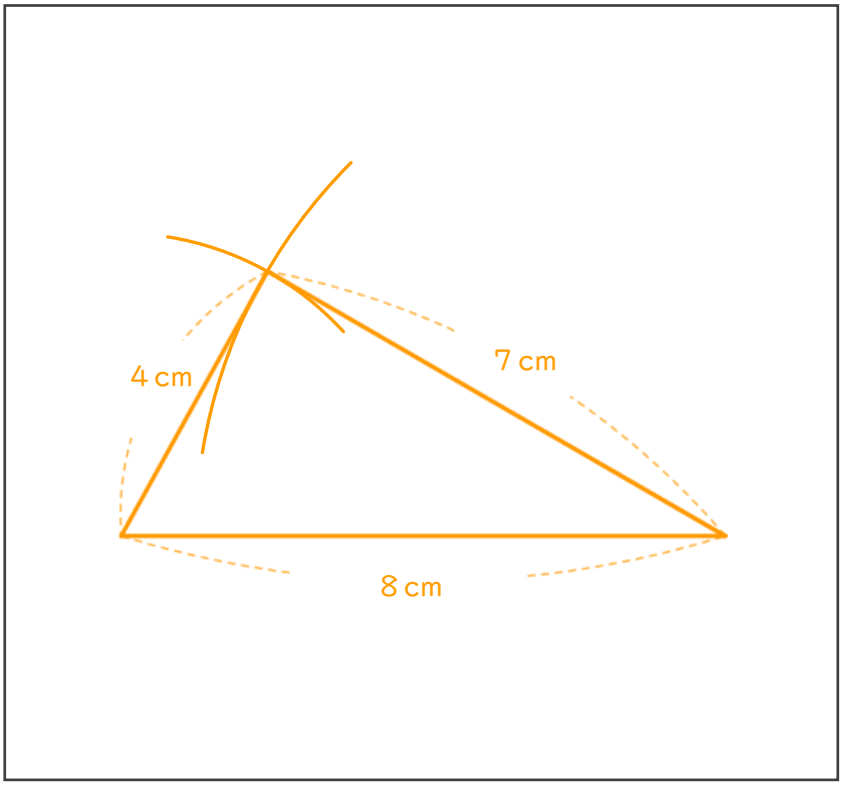

4 cm × 2 ＝ 8 cm

2 cm × 2 ＝ 4 cm

3.5cm × 2 ＝ 7 cm

辺の長さを
それぞれ2倍に
すればいいから…

②

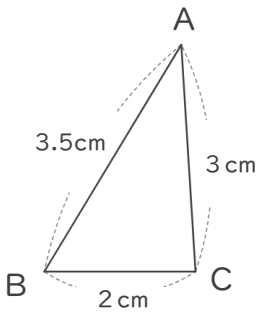

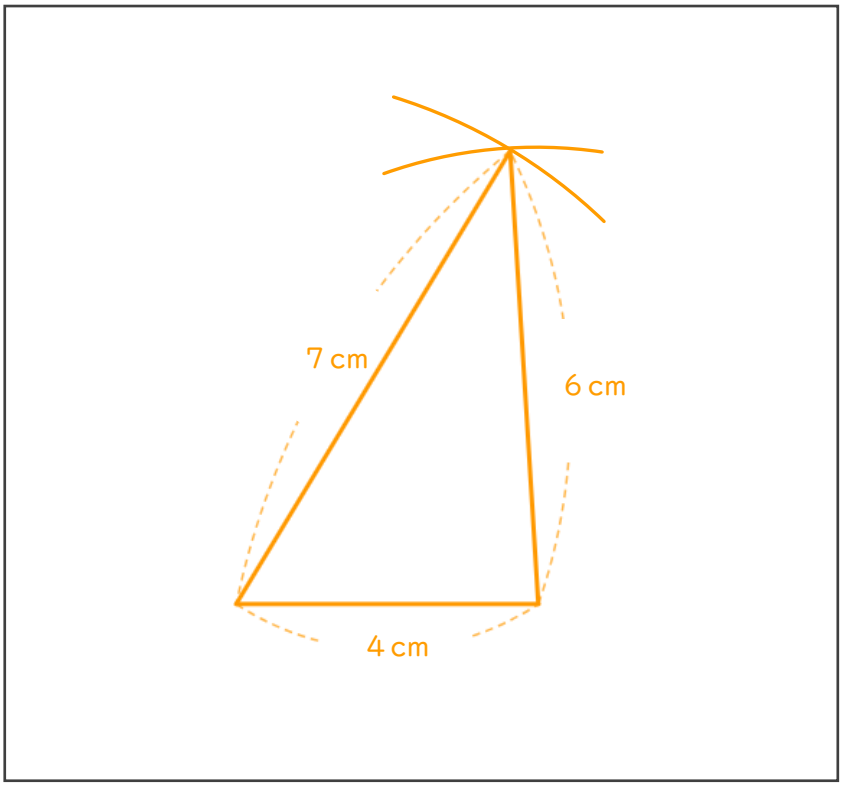

2 cm × 2 ＝ 4 cm

3.5cm × 2 ＝ 7 cm

3 cm × 2 ＝ 6 cm

② 確認 答え

すらすらぷりんと

拡大図と縮図 3

◎ 三角形の拡大図の作図（コンパス）

3

日にち：　　月　　日

名まえ

・次の図形の２倍の拡大図を書きましょう。（うすい線はなぞりましょう。）

①

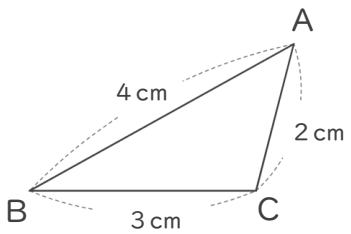

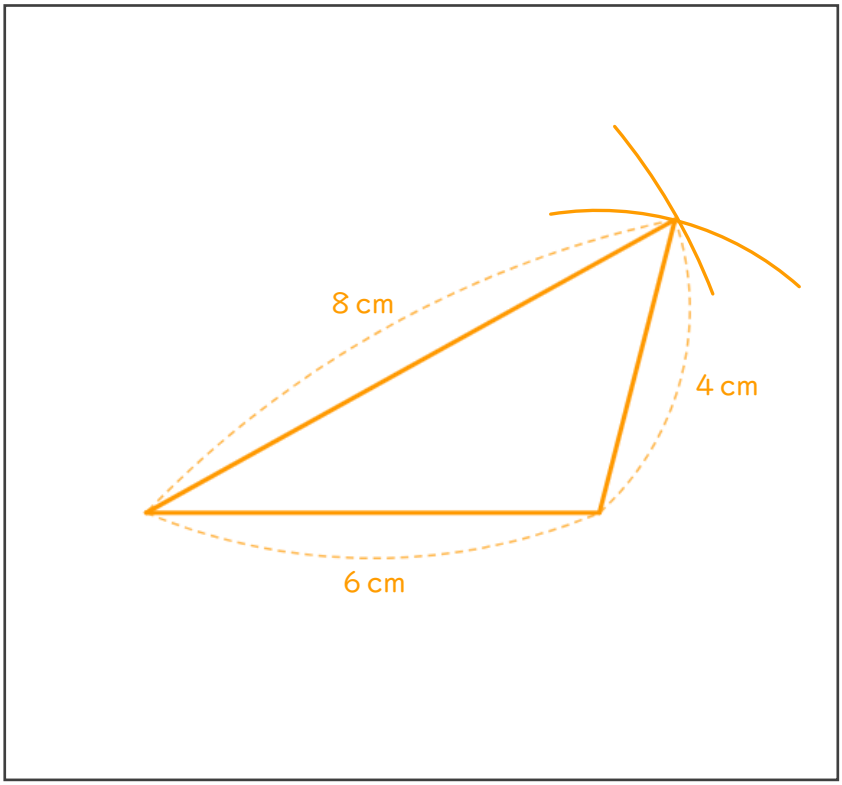

3 cm × 2 ＝ 6 cm

4 cm × 2 ＝ 8 cm

2 cm × 2 ＝ 4 cm

辺の長さを
それぞれ2倍に
すればいいから…

②

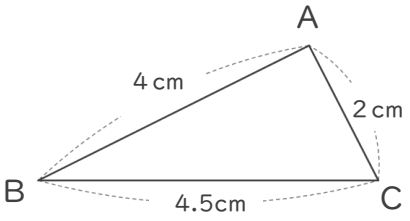

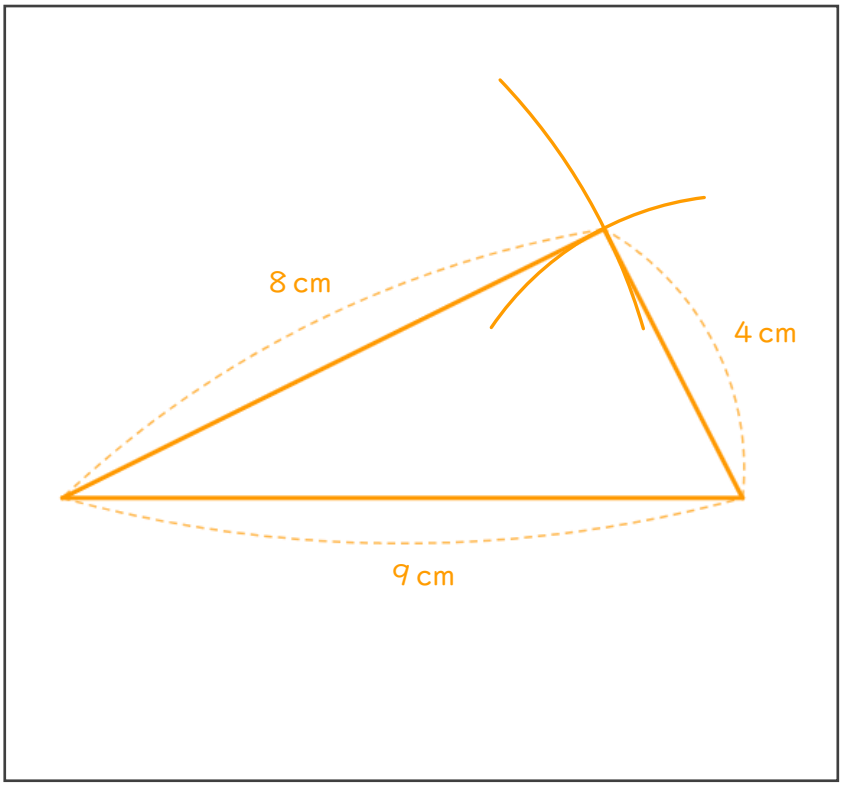

4.5cm × 2 ＝ 9 cm

4 cm × 2 ＝ 8 cm

2 cm × 2 ＝ 4 cm

③ 確認 答え

すらすらぷりんと

拡大図と縮図 3

◎ 三角形の拡大図の作図（コンパス）

4

日にち：　　月　　日

名まえ

・次の図形の２倍の拡大図を書きましょう。（うすい線はなぞりましょう。）

①

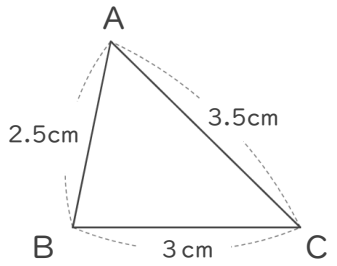

3 cm × 2 ＝ 6 cm

2.5cm × 2 ＝ 5 cm

3.5cm × 2 ＝ 7 cm

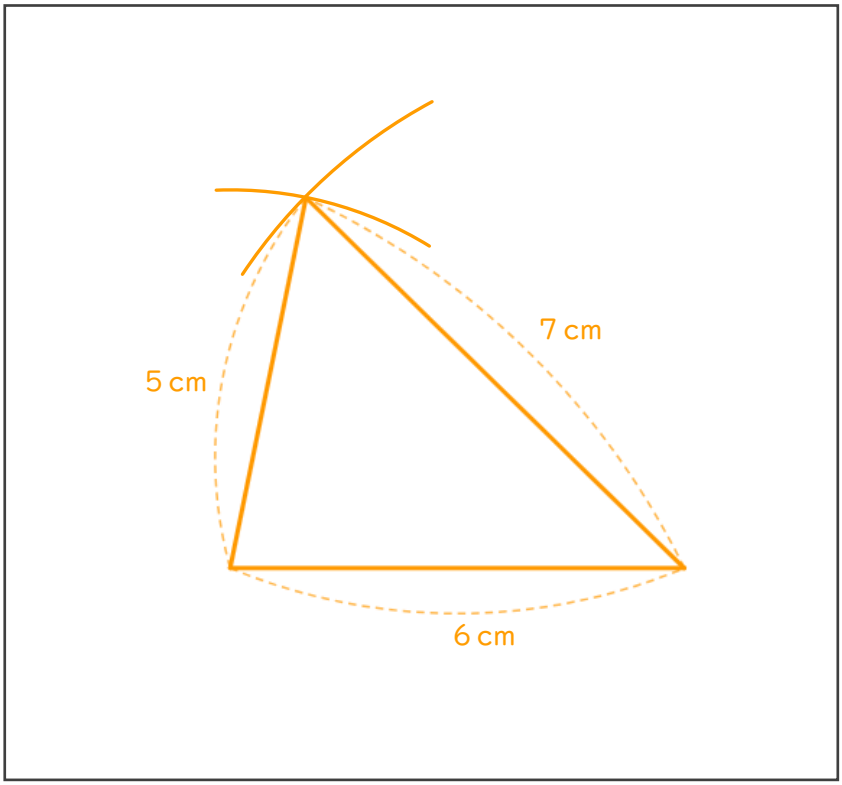

辺の長さを
それぞれ2倍に
すればいいから…

②

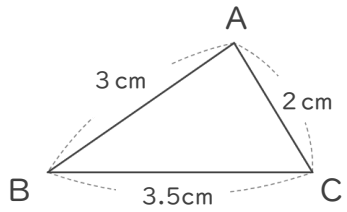

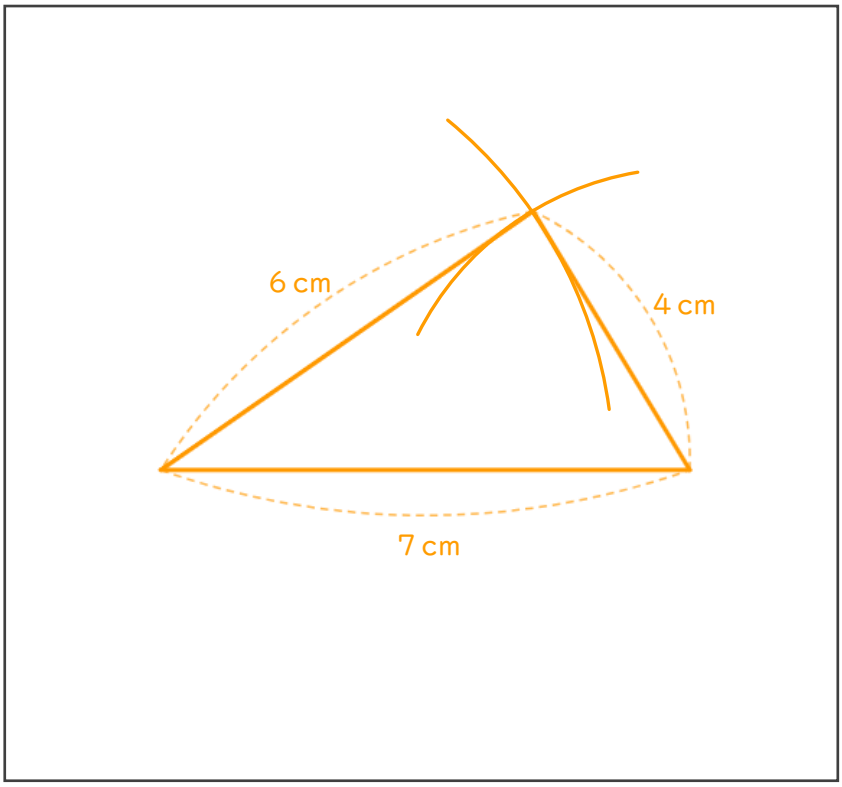

3.5cm × 2 ＝ 7 cm

3 cm × 2 ＝ 6 cm

2 cm × 2 ＝ 4 cm

すらすらぷりんと

拡大図と縮図 3

◎ 三角形の拡大図の作図（コンパス）

5

日にち：　　月　　日

名まえ

・次の図形の２倍の拡大図を書きましょう。

①

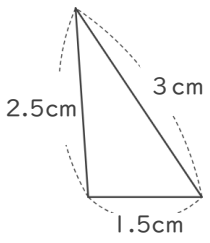

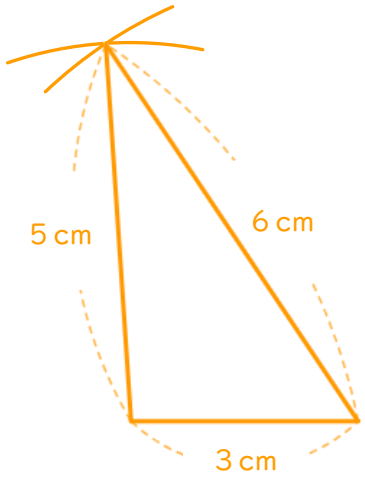

1.5cm × 2 ＝ 3 cm

2.5cm × 2 ＝ 5 cm

3 cm × 2 ＝ 6 cm

②

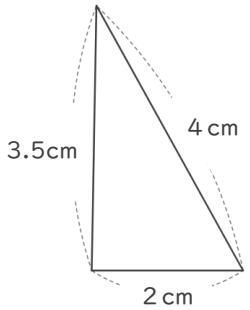

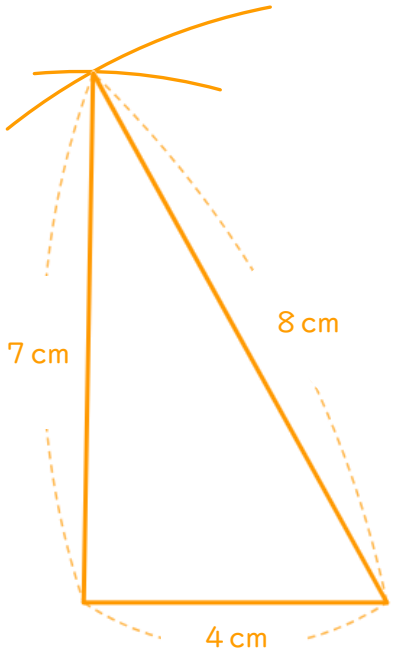

2 cm × 2 ＝ 4 cm

4 cm × 2 ＝ 8 cm

3.5cm × 2 ＝ 7 cm

すらすらぷりんと

拡大図と縮図 3

◎ 三角形の拡大図の作図（コンパス）

6

日にち：　　月　　日

名まえ

・次の図形の２倍の拡大図を書きましょう。

①

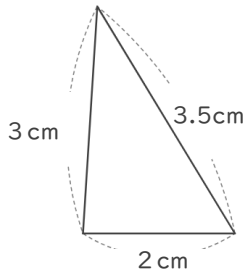

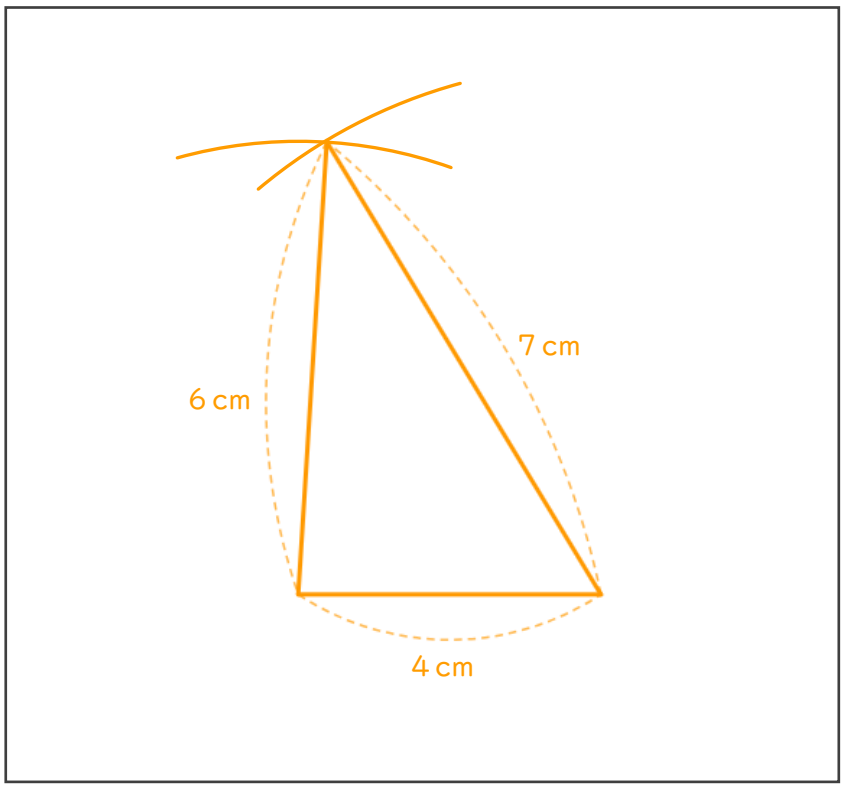

2 cm × 2 ＝ 4 cm

3 cm × 2 ＝ 6 cm

3.5cm × 2 ＝ 7 cm

②

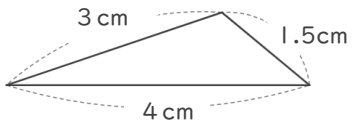

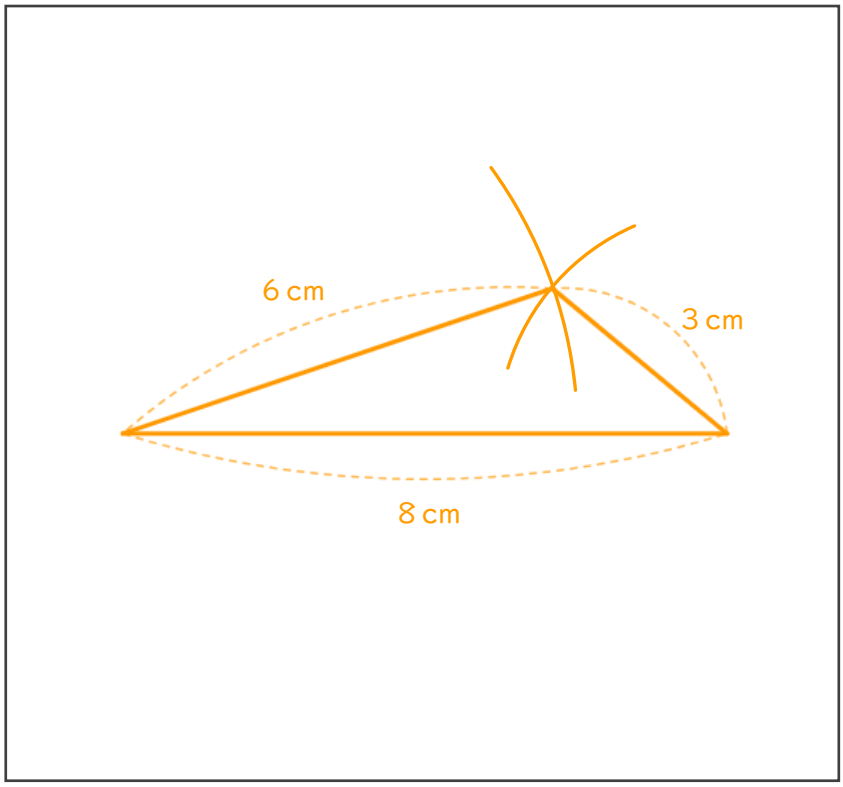

4 cm × 2 ＝ 8 cm

3 cm × 2 ＝ 6 cm

1.5cm × 2 ＝ 3 cm

すらすらぷりんと

拡大図と縮図 3

◎ 三角形の拡大図の作図（コンパス）

7

日にち：　　月　　日

名まえ

・次の図形の２倍の拡大図を書きましょう。

①

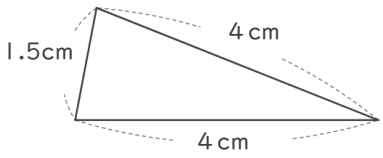

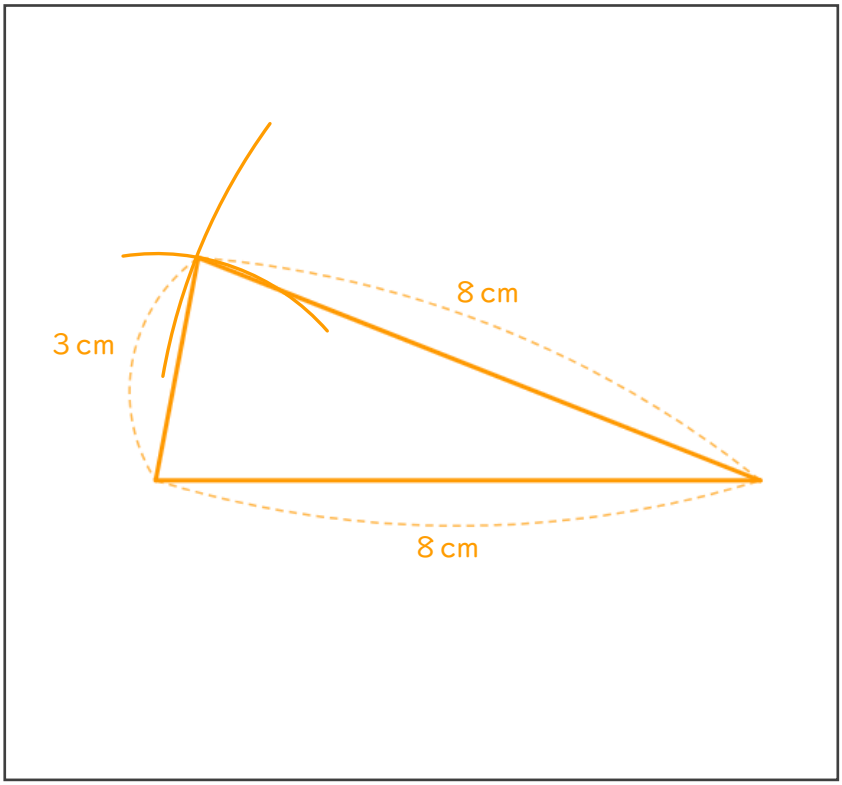

4 cm × 2 ＝ 8 cm

1.5cm × 2 ＝ 3 cm

②

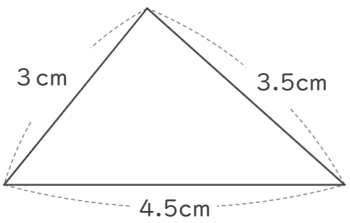

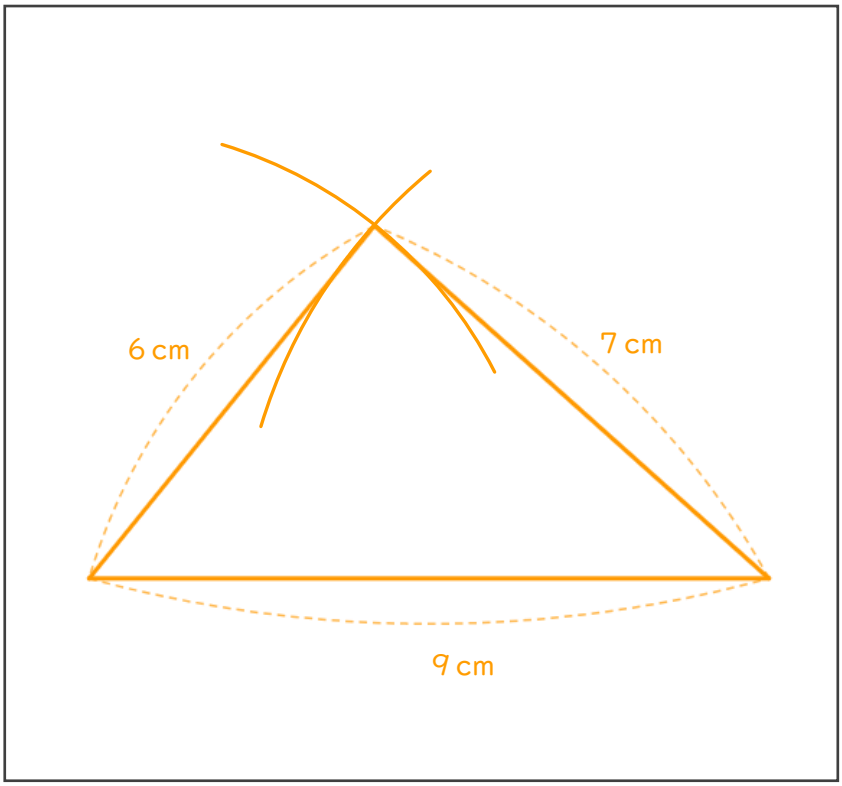

4.5cm × 2 ＝ 9 cm

3 cm × 2 ＝ 6 cm

3.5cm × 2 ＝ 7 cm

すらすらぷりんと

拡大図と縮図 3

◎ 三角形の拡大図の作図（コンパス）

8

日にち：　　月　　日

名まえ

・次の図形の２倍の拡大図を書きましょう。

①

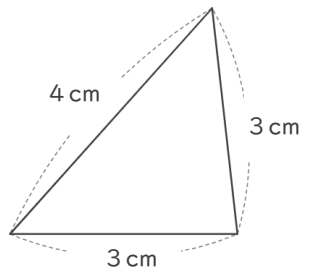

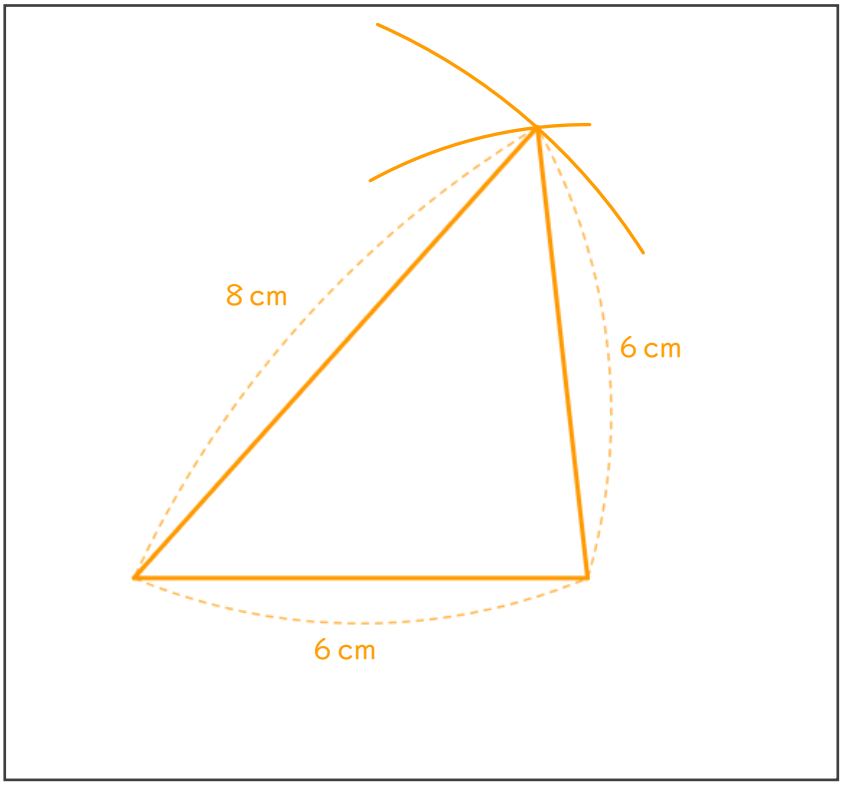

4 cm × 2 ＝ 8 cm

3 cm × 2 ＝ 6 cm

②

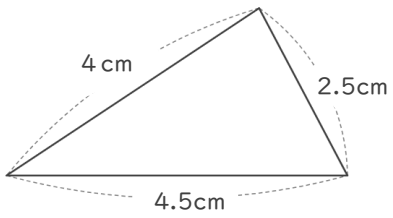

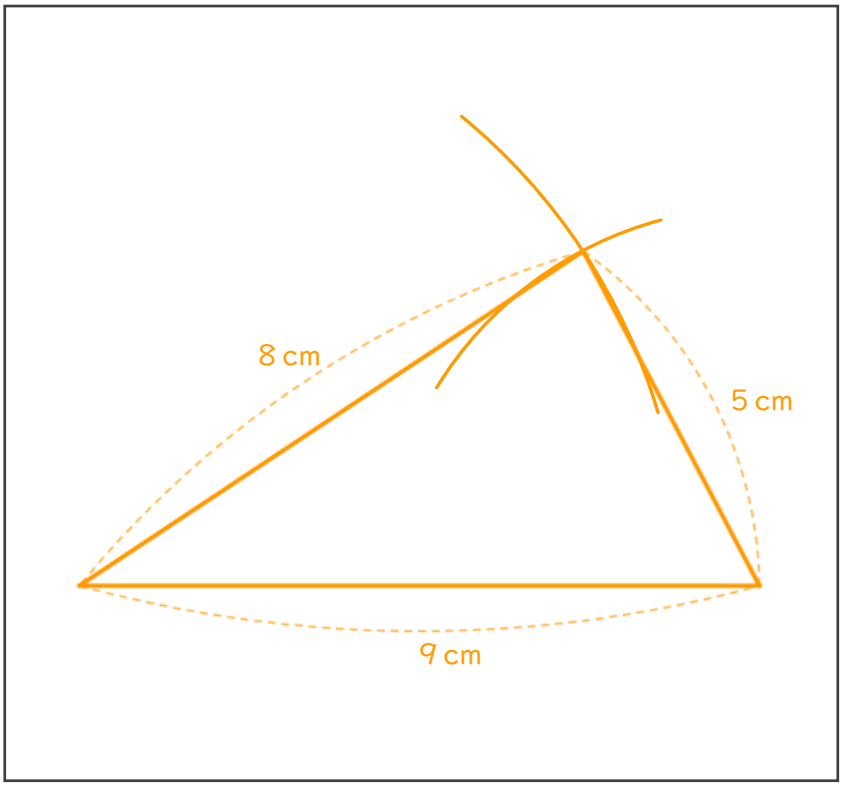

4.5cm × 2 ＝ 9 cm

4 cm × 2 ＝ 8 cm

2.5cm × 2 ＝ 5 cm

すらすらぷりんと

拡大図と縮図 3

◎ 三角形の拡大図の作図（コンパス）

9

日にち：　　月　　日

名まえ

・次の図形の２倍の拡大図を書きましょう。

①

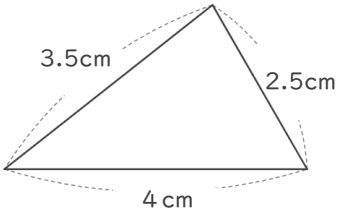

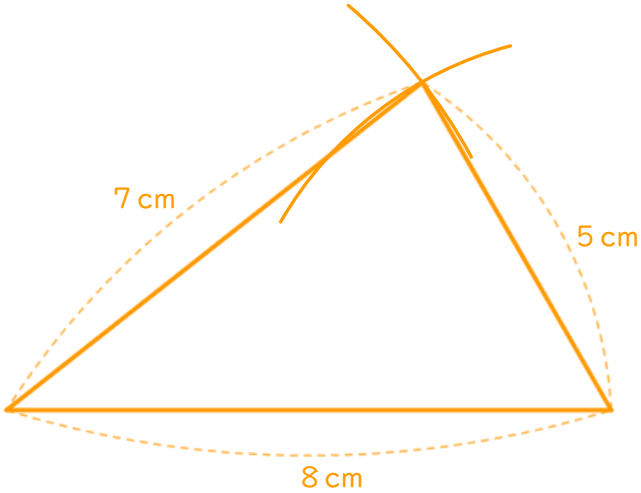

4 cm × 2 ＝ 8 cm

3.5cm × 2 ＝ 7 cm

2.5cm × 2 ＝ 5 cm

②

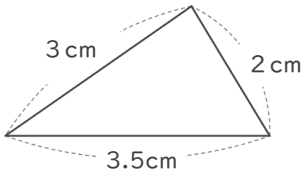

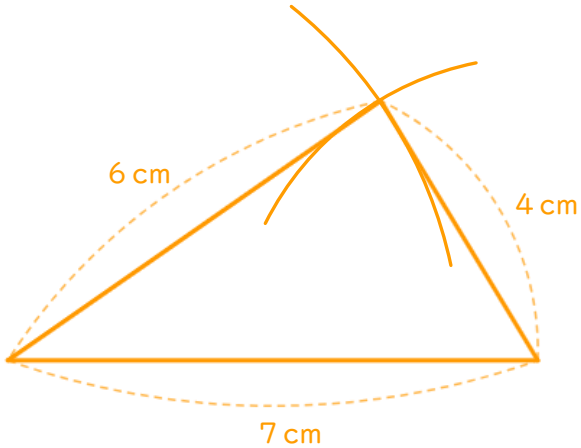

3.5cm × 2 ＝ 7 cm

3 cm × 2 ＝ 6 cm

2 cm × 2 ＝ 4 cm

すらすらぷりんと

拡大図と縮図 3

◎ 三角形の拡大図の作図（コンパス）

10

日にち：　　月　　日

名まえ

・次の図形の２倍の拡大図を書きましょう。

①

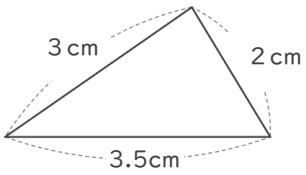

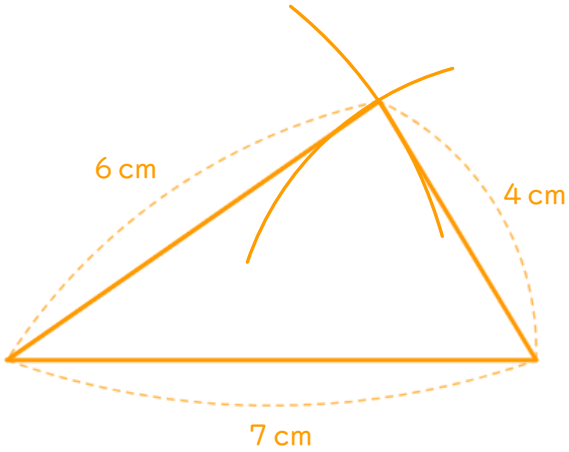

3.5cm × 2 ＝ 7 cm

3 cm × 2 ＝ 6 cm

2 cm × 2 ＝ 4 cm

②

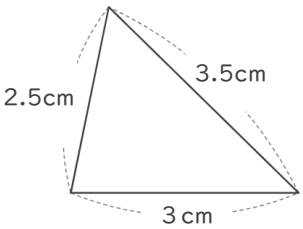

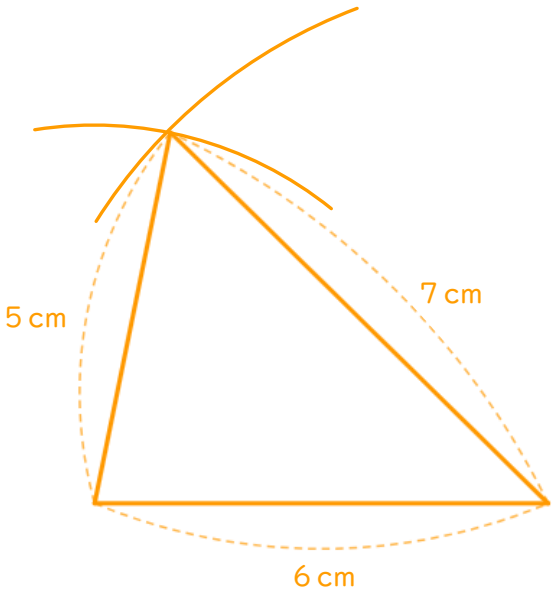

3 cm × 2 ＝ 6 cm

2.5cm × 2 ＝ 5 cm

3.5cm × 2 ＝ 7 cm

すらすらぷりんと

拡大図と縮図 3

◎ 三角形の拡大図の作図（コンパス）

11

日にち：　　月　　日

名まえ

・次の図形の２倍の拡大図を書きましょう。

①

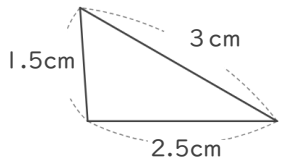

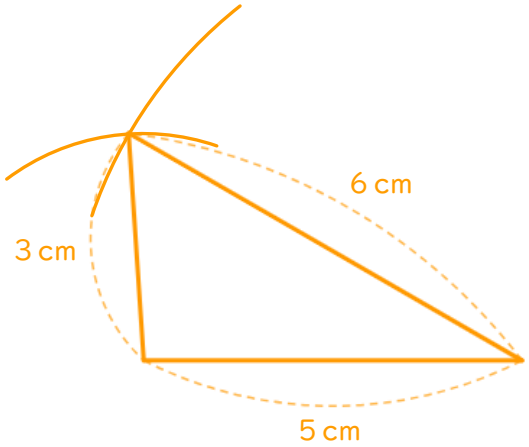

2.5cm × 2 ＝ 5 cm

1.5cm × 2 ＝ 3 cm

3 cm × 2 ＝ 6 cm

②

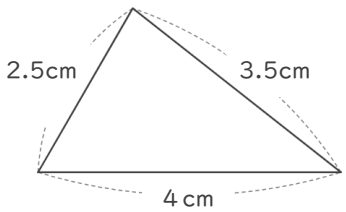

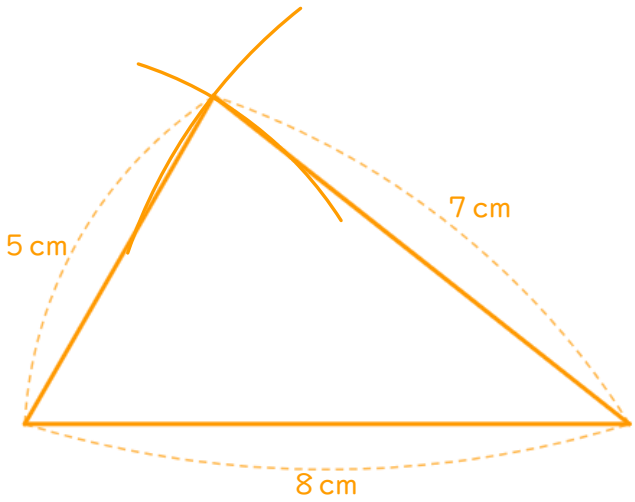

4 cm × 2 ＝ 8 cm

2.5cm × 2 ＝ 5 cm

3.5cm × 2 ＝ 7 cm

すらすらぷりんと

拡大図と縮図 3

◎ 三角形の拡大図の作図（コンパス）

12

日にち：　　月　　日

名まえ

・次の図形の２倍の拡大図を書きましょう。

①

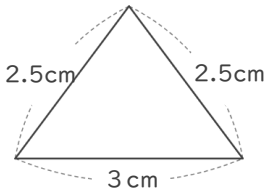

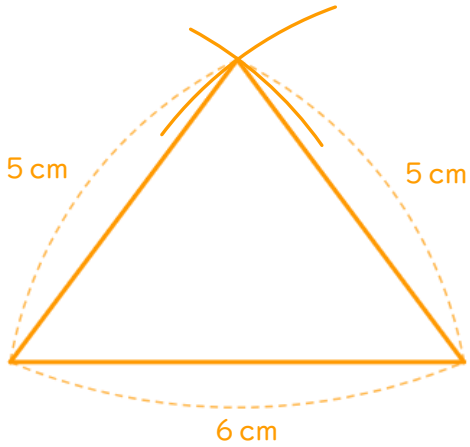

3 cm × 2 ＝ 6 cm

2.5cm × 2 ＝ 5 cm

②

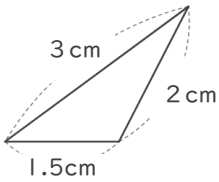

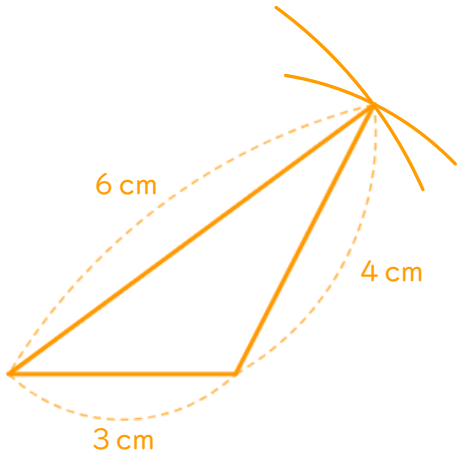

1.5cm × 2 ＝ 3 cm

3 cm × 2 ＝ 6 cm

2 cm × 2 ＝ 4 cm

すらすらぷりんと

拡大図と縮図 3

◎ 三角形の拡大図の作図（コンパス）

13

日にち：　　月　　日

名まえ

・次の図形の２倍の拡大図を書きましょう。

①

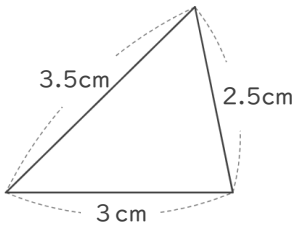

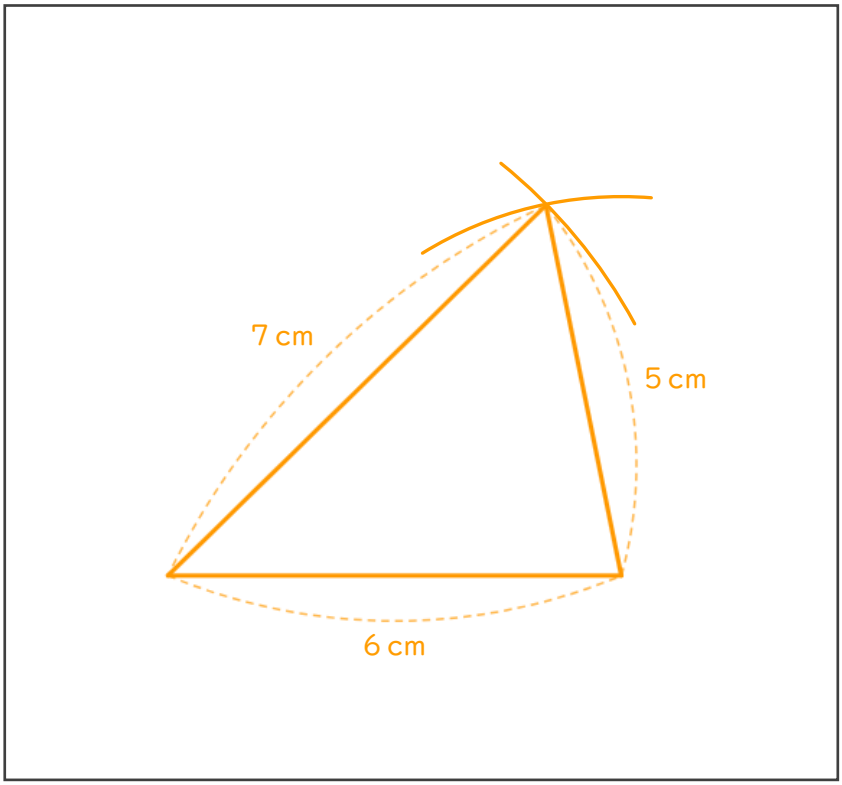

3 cm × 2 ＝ 6 cm

3.5cm × 2 ＝ 7 cm

2.5cm × 2 ＝ 5 cm

②

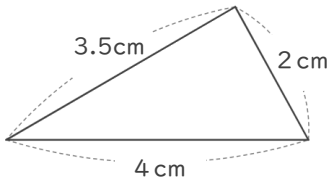

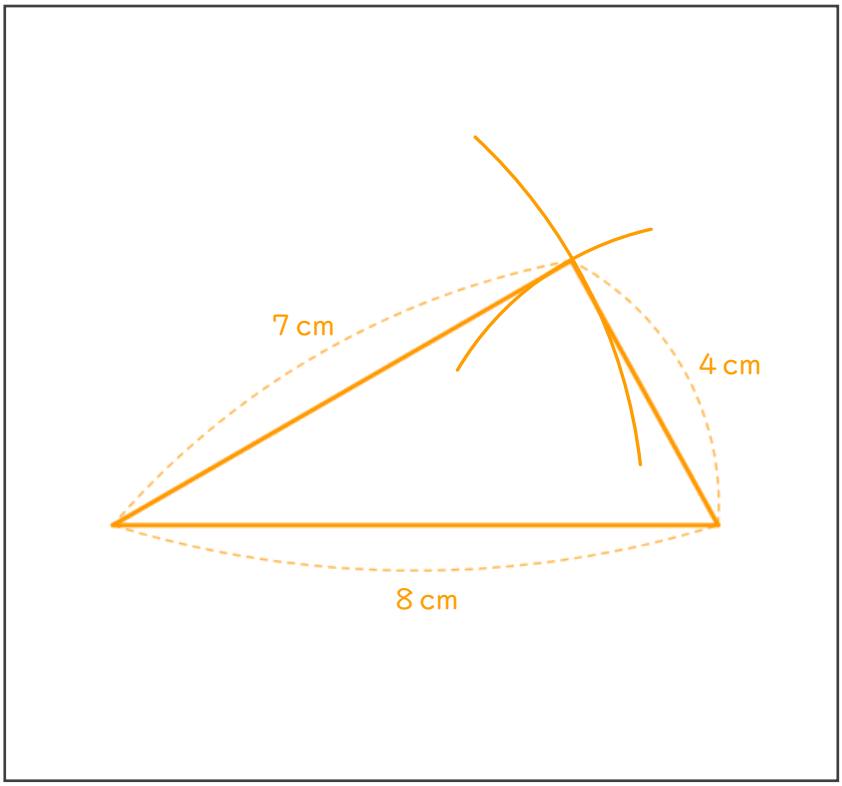

4 cm × 2 ＝ 8 cm

3.5cm × 2 ＝ 7 cm

2 cm × 2 ＝ 4 cm

すらすらぷりんと

拡大図と縮図 3

◎ 三角形の拡大図の作図（コンパス）

14

日にち：　　月　　日

名まえ

・次の図形の２倍の拡大図を書きましょう。

①

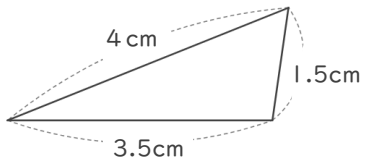

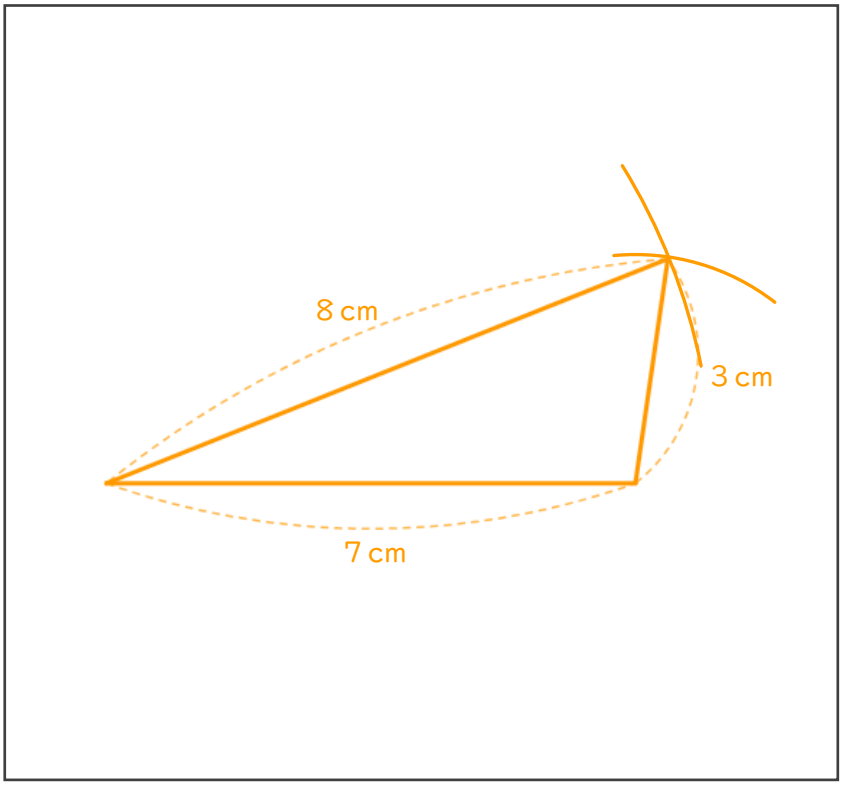

3.5cm × 2 ＝ 7 cm

4 cm × 2 ＝ 8 cm

1.5cm × 2 ＝ 3 cm

②

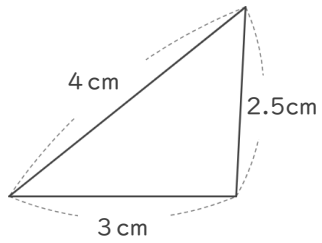

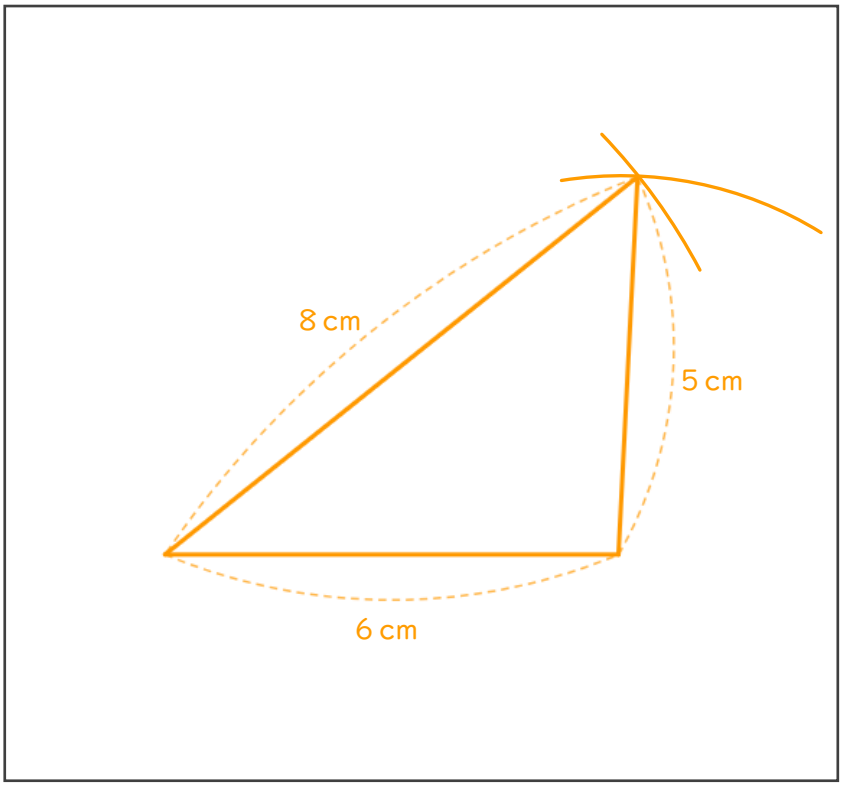

3 cm × 2 ＝ 6 cm

4 cm × 2 ＝ 8 cm

2.5cm × 2 ＝ 5 cm

すらすらぷりんと

拡大図と縮図 3

◎ 三角形の拡大図の作図（コンパス）

15

めざせ100点！ てん

名まえ

・次の図形の２倍の拡大図を書きましょう。(各50点)

①

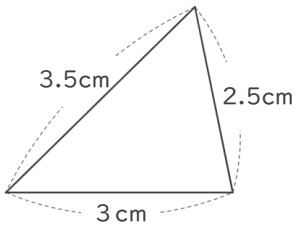

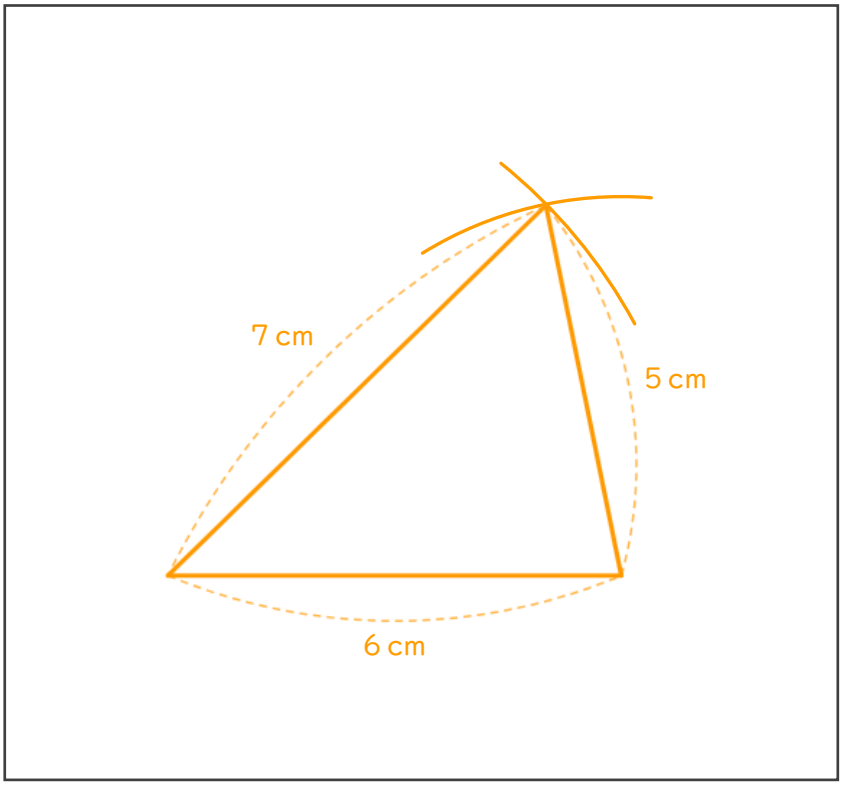

3 cm × 2 ＝ 6 cm

3.5cm × 2 ＝ 7 cm

2.5cm × 2 ＝ 5 cm

②

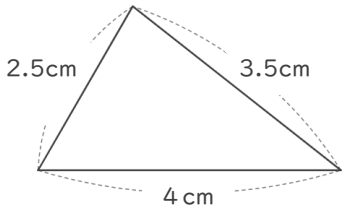

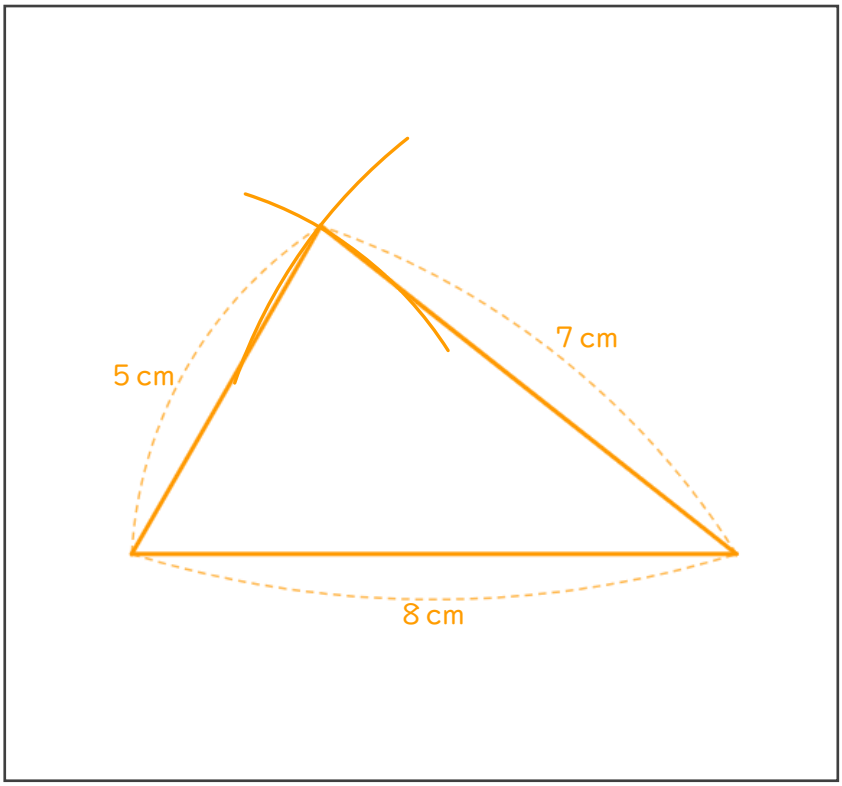

4 cm × 2 ＝ 8 cm

2.5cm × 2 ＝ 5 cm

3.5cm × 2 ＝ 7 cm

すらすらぷりんと

拡大図と縮図 3

◎ 三角形の拡大図の作図（コンパス）

16

めざせ100点！ てん

名まえ

・次の図形の２倍の拡大図を書きましょう。(各50点)

①

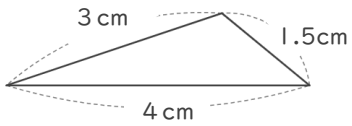

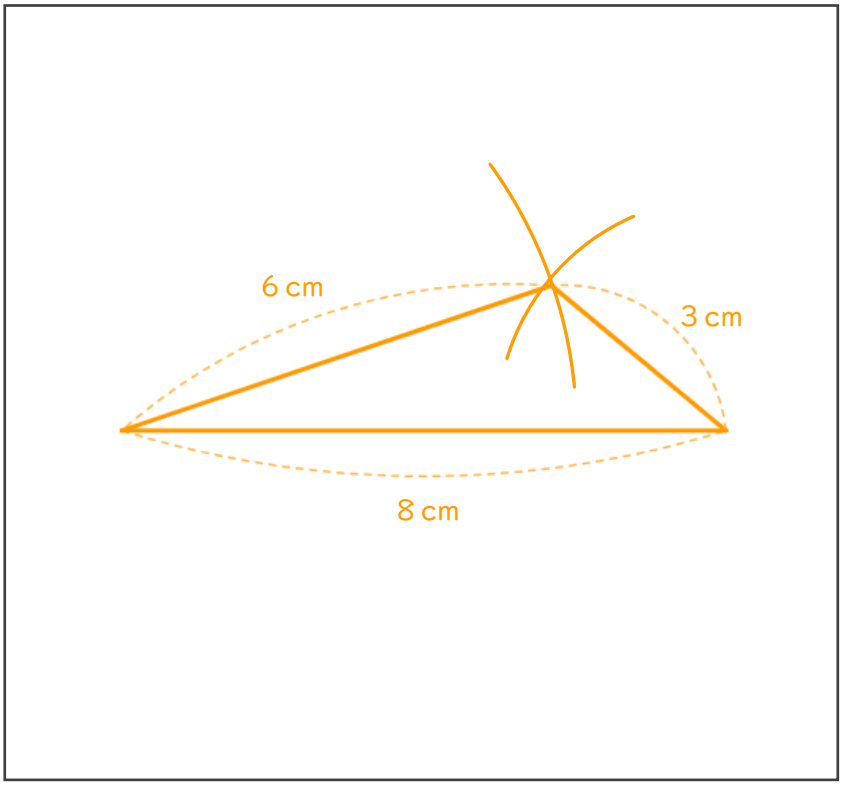

4 cm × 2 ＝ 8 cm

3 cm × 2 ＝ 6 cm

1.5cm × 2 ＝ 3 cm

②

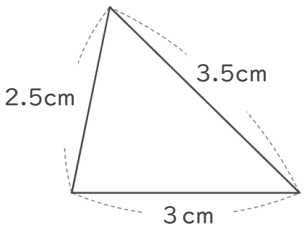

3 cm × 2 ＝ 6 cm

2.5cm × 2 ＝ 5 cm

3.5cm × 2 ＝ 7 cm

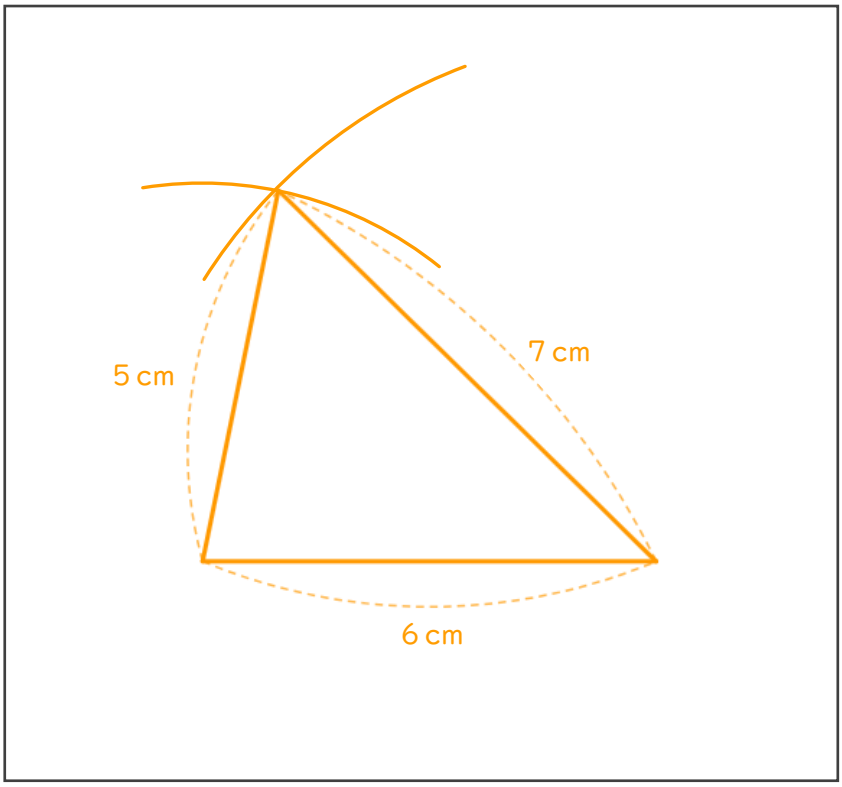

すらすらぷりんと