拡大図と縮図 3

◎ 三角形の拡大図の作図（コンパス）

11

日にち：　　月　　日

名まえ

・次の図形の２倍の拡大図を書きましょう。

①

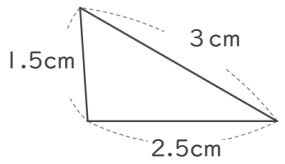

②

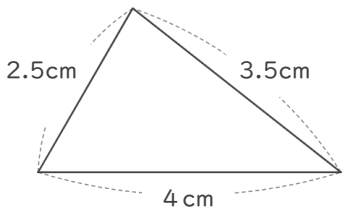

すらすらぷりんと

拡大図と縮図 3

◎ 三角形の拡大図の作図（コンパス）

11

日にち：　　月　　日

名まえ

・次の図形の２倍の拡大図を書きましょう。

①

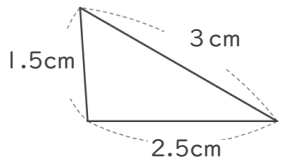

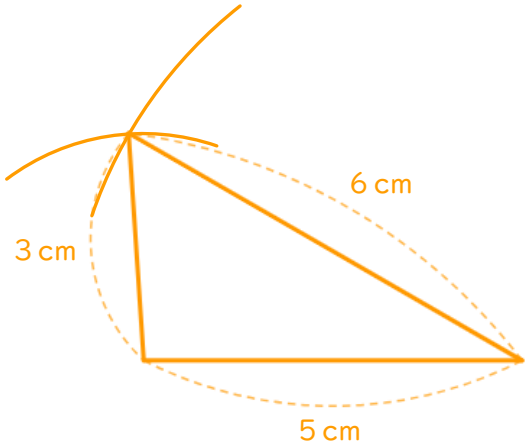

2.5cm × 2 ＝ 5 cm

1.5cm × 2 ＝ 3 cm

3 cm × 2 ＝ 6 cm

②

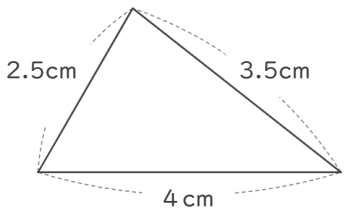

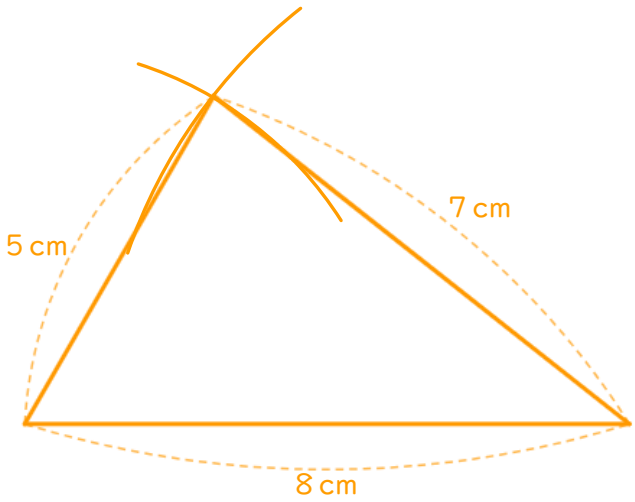

4 cm × 2 ＝ 8 cm

2.5cm × 2 ＝ 5 cm

3.5cm × 2 ＝ 7 cm

すらすらぷりんと