拡大図と縮図 5

◎ ある頂点を中心とした拡大図の作図

15

めざせ100点!　てん

名まえ

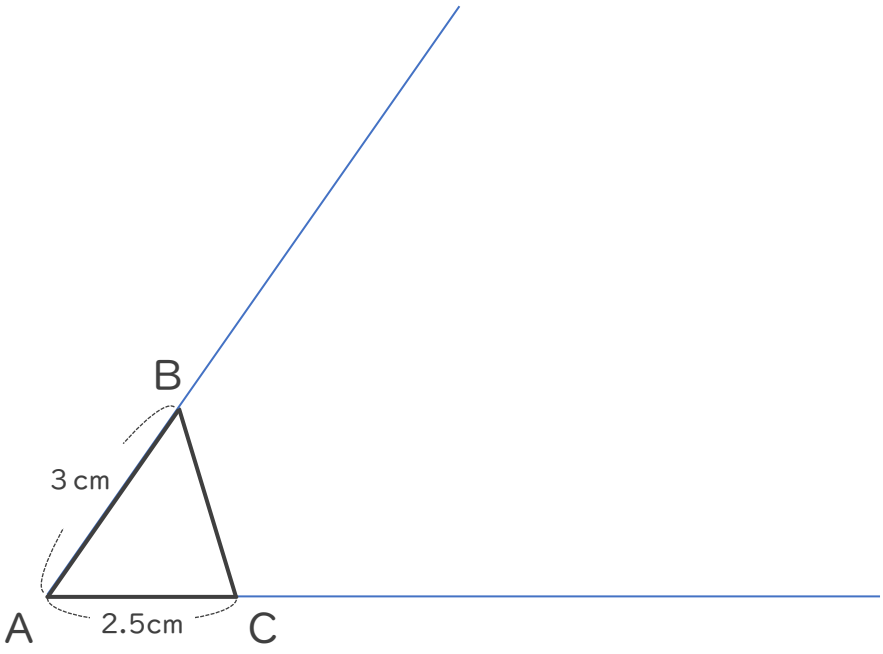

1　次の三角形ABCの３倍の拡大図を頂点Aを中心にしてかきましょう。（50点）

2　次の図形の $\frac{1}{2}$ の縮図を書きましょう。（50点）

①

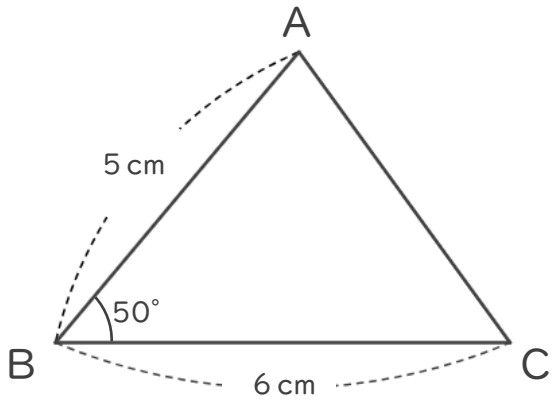

すらすらぷりんと

拡大図と縮図 5

◎ ある頂点を中心とした拡大図の作図

15

めざせ100点！ てん

名まえ

1 次の三角形ABCの３倍の拡大図を頂点Aを中心にしてかきましょう。（50点）

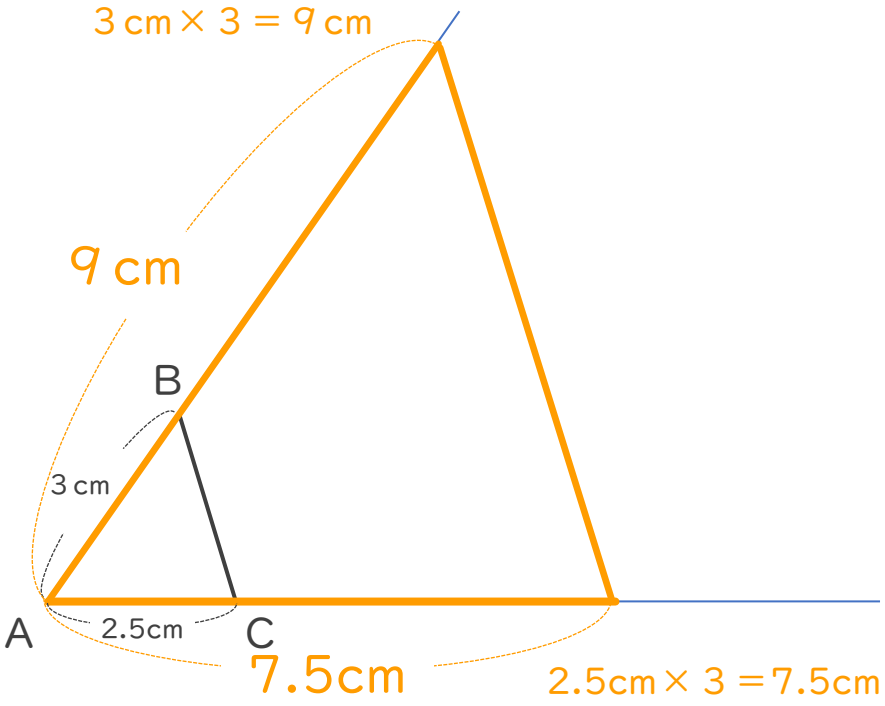

2 次の図形の $\frac{1}{2}$ の縮図を書きましょう。（50点）

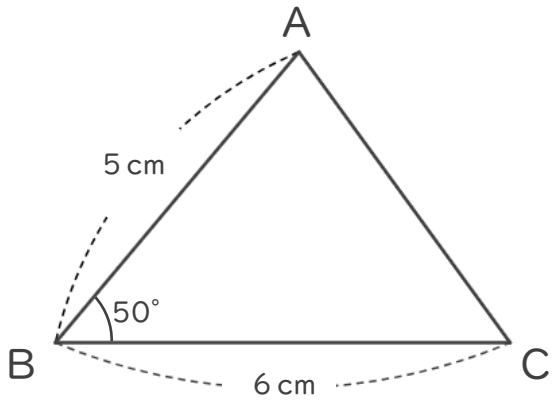

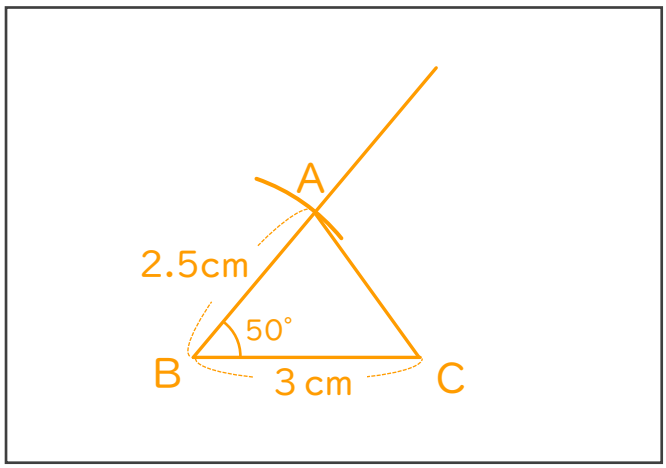

$6\text{ cm} \times \frac{1}{2} = 3\text{ cm}$

$5\text{ cm} \times \frac{1}{2} = 2.5\text{cm}$

すらすらぷりんと